図形の回転問題B（16ます）

お手本と同じように図を矢印の方向に回転させます。
それぞれどのようになりますか？ 正しいものに○をつけましょう。

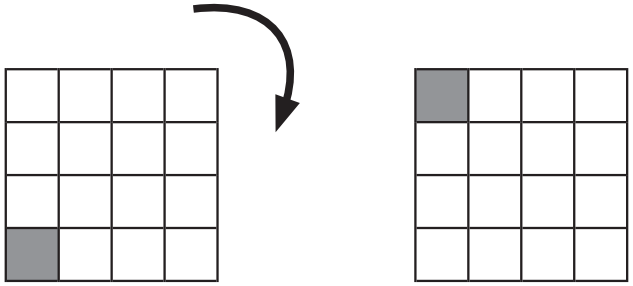

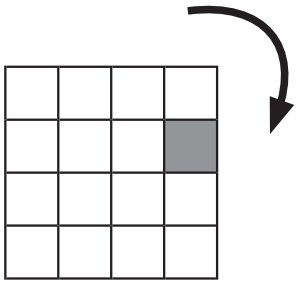

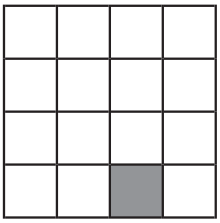

（　　）

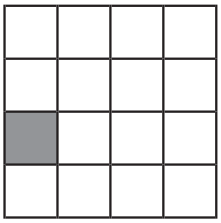

（　　）

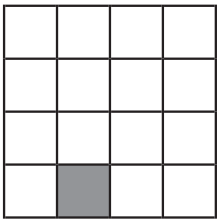

（　　）

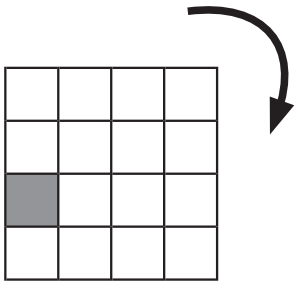

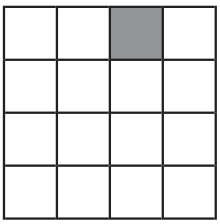

（　　）

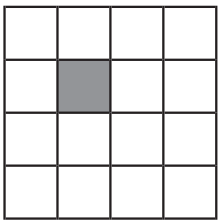

（　　）

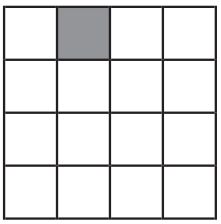

（　　）

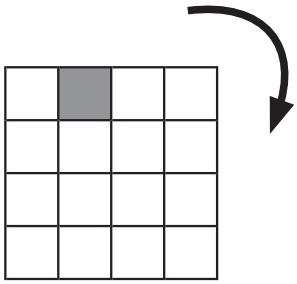

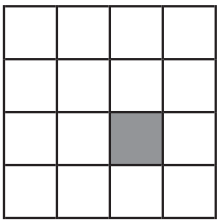

（　　）

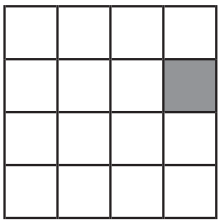

（　　）

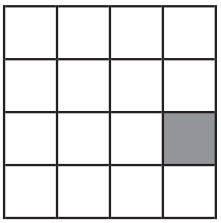

（　　）