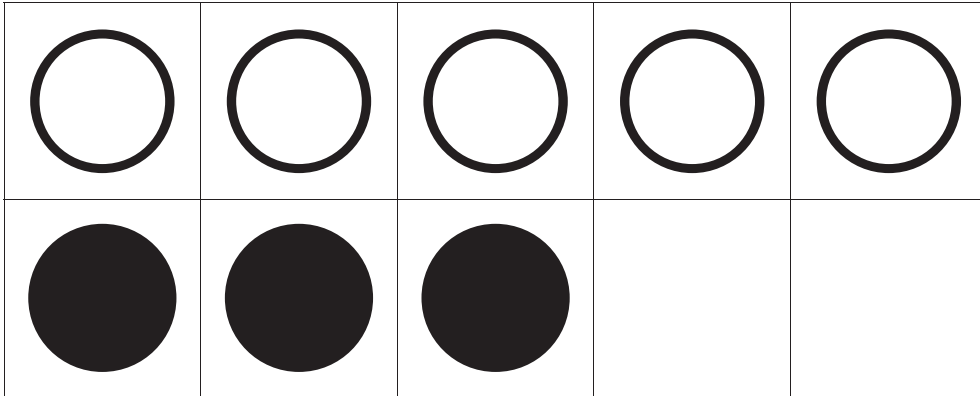


ひ ざん
引き算

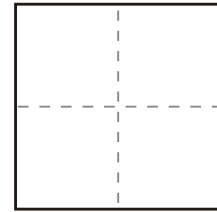
くろまる かぞ ひ ざん
黒丸を数えて引き算 (STEP1)

くろまる かず かぞ けいざん
黒丸の数を数えながら計算しましょう。


問1



$$5 - 3 =$$



問2



$$5 - 4 =$$

