○○時 15分 単位の時計を見つけよう【C1】

問題と同じ時間の時計を見つけて（　）に○をつけましょう。

① 9時 30分の時計を見つけよう

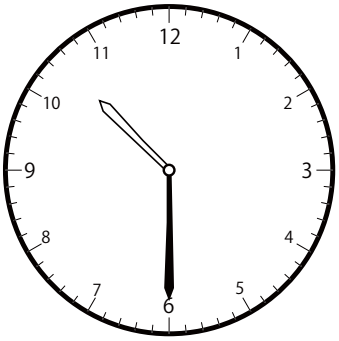

（　　）

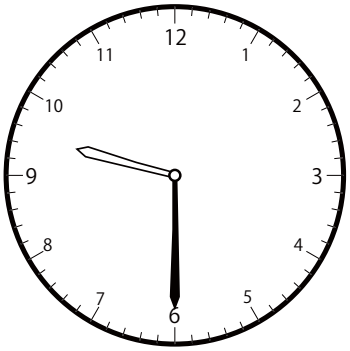

（　　）

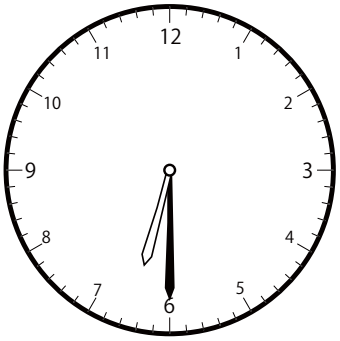

（　　）

② 7時 45分の時計を見つけよう

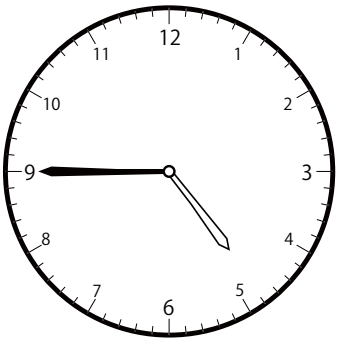

（　　）

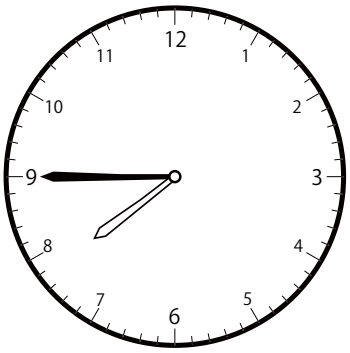

（　　）

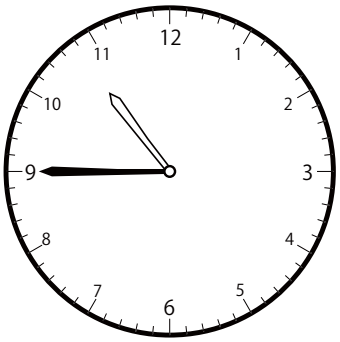

（　　）

③ 11時 15分の時計を見つけよう

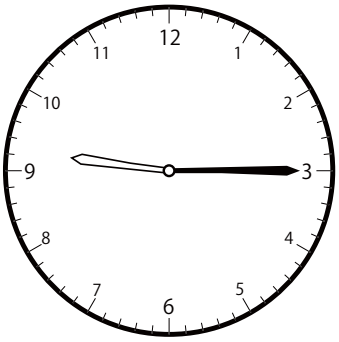

（　　）

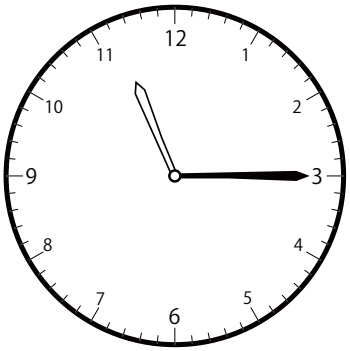

（　　）

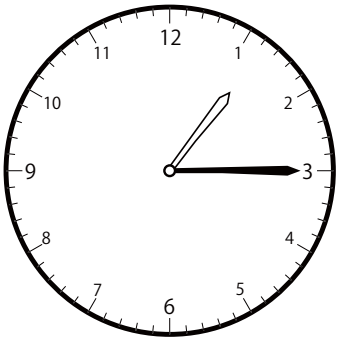

（　　）