
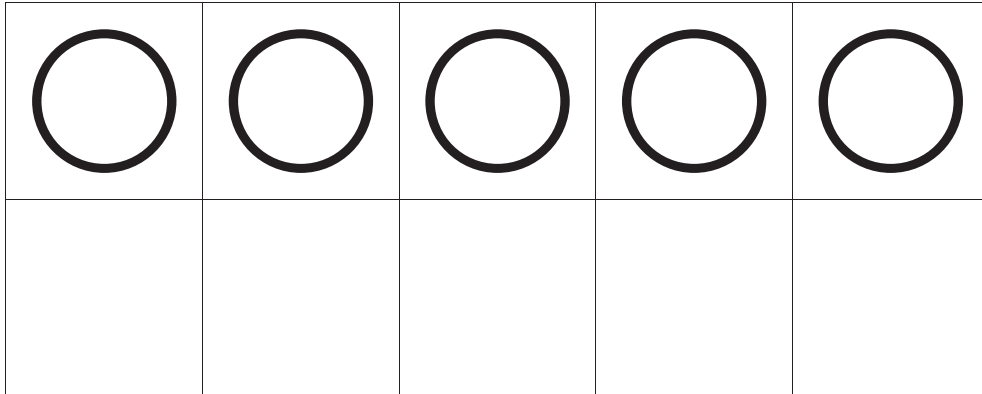


ひきざん
引き算

くろまる かぞ ひきざん
黒丸を数えて引き算 (STEP2) **答え**

くろまる かず かぞ けいさん
黒丸の数を数えながら計算しましょう。


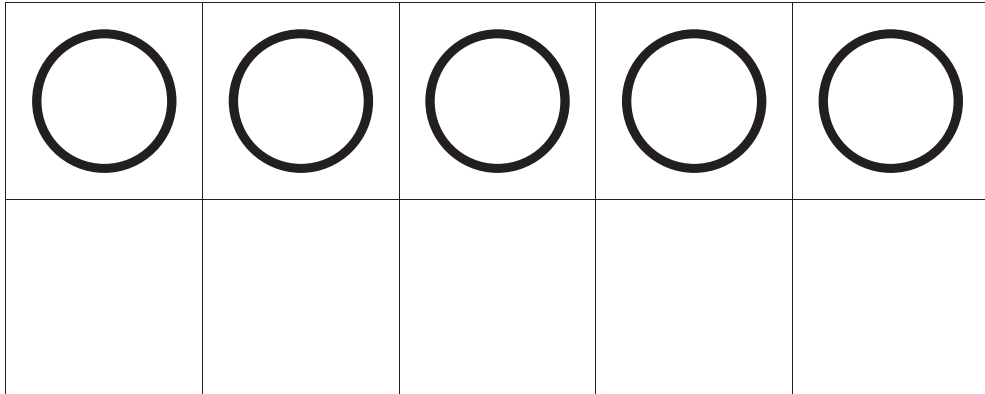


$$5 - 1 = 4$$

ひきざん
引き算

くろまる かぞ ひきざん
黒丸を数えて引き算 (STEP2) **答え**

くろまる かず かぞ けいさん
黒丸の数を数えながら計算しましょう。

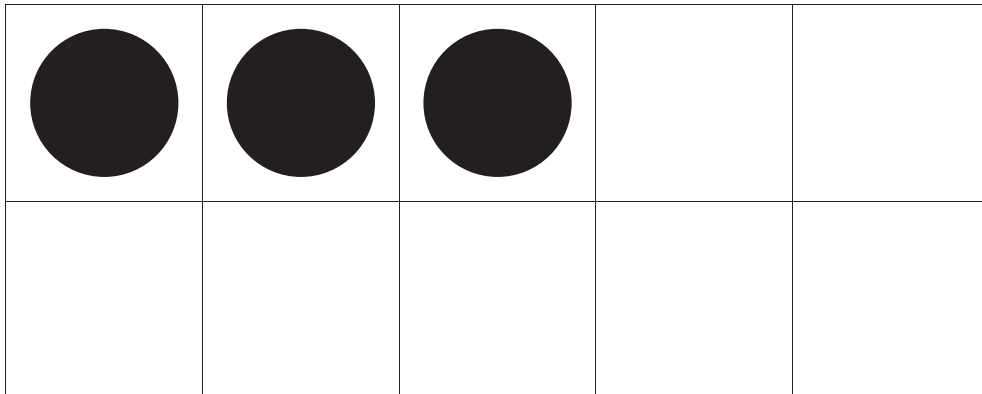
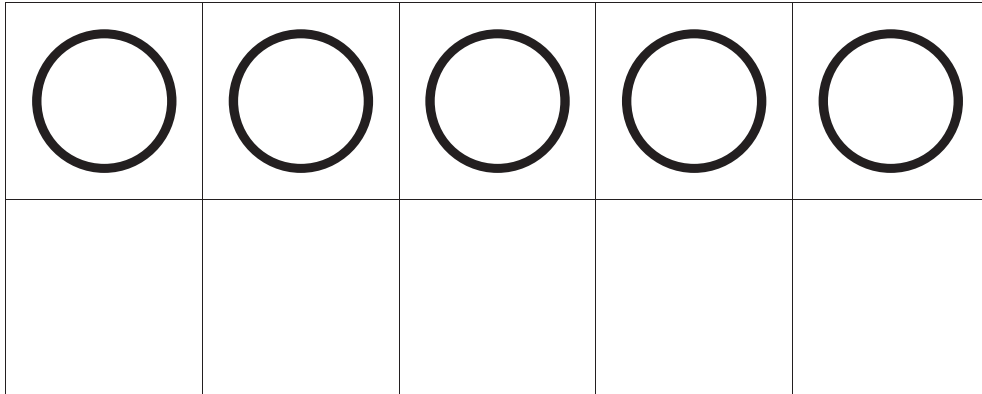


$$5 - 2 = \boxed{3}$$

ひきざん
引き算

くろまる かぞ ひきざん
黒丸を数えて引き算 (STEP2) **答え**

くろまる かず かぞ けいさん
黒丸の数を数えながら計算しましょう。


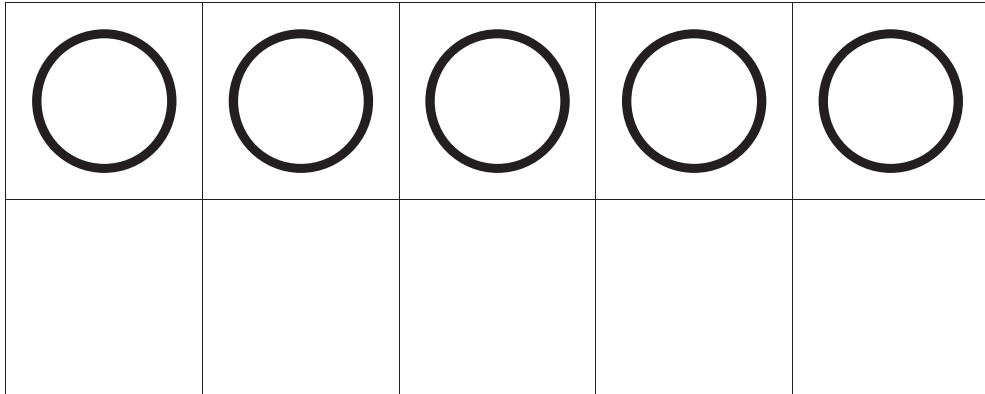


$$5 - 3 = \boxed{2}$$

ひきざん
引き算

くろまる かぞ ひきざん
黒丸を数えて引き算 (STEP2) **答え**

くろまる かず かぞ けいさん
黒丸の数を数えながら計算しましょう。


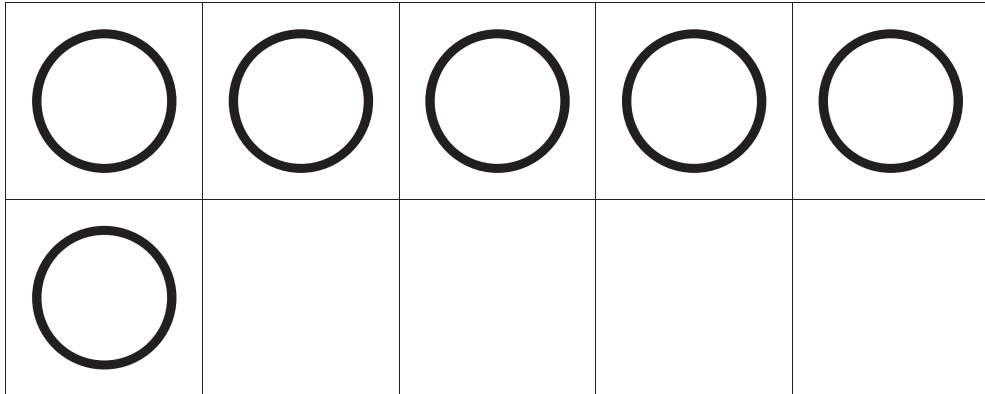


$$5 - 4 = \boxed{\text{1}}$$

ひきざん
引き算

くろまる かぞ ひきざん
黒丸を数えて引き算 (STEP2) **答え**

くろまる かず かぞ けいさん
黒丸の数を数えながら計算しましょう。


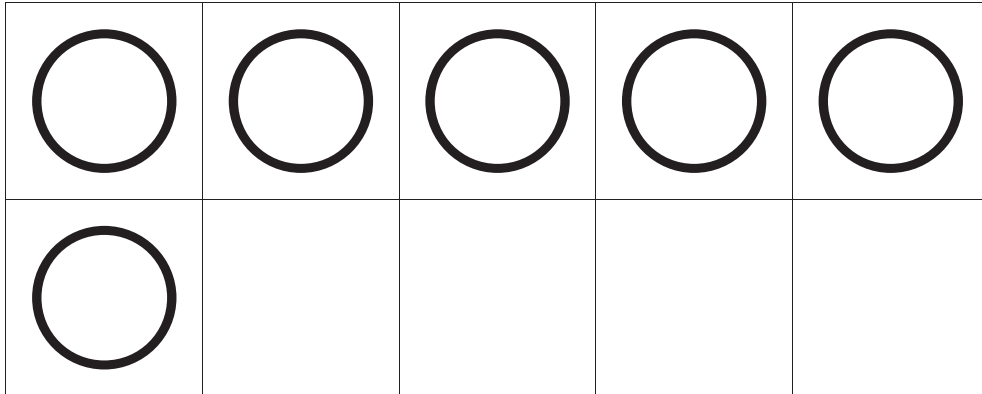


$$6 - 1 = 5$$

ひきざん
引き算

くろまる かぞ ひきざん
黒丸を数えて引き算 (STEP2) **答え**

くろまる かず かぞ けいさん
黒丸の数を数えながら計算しましょう。

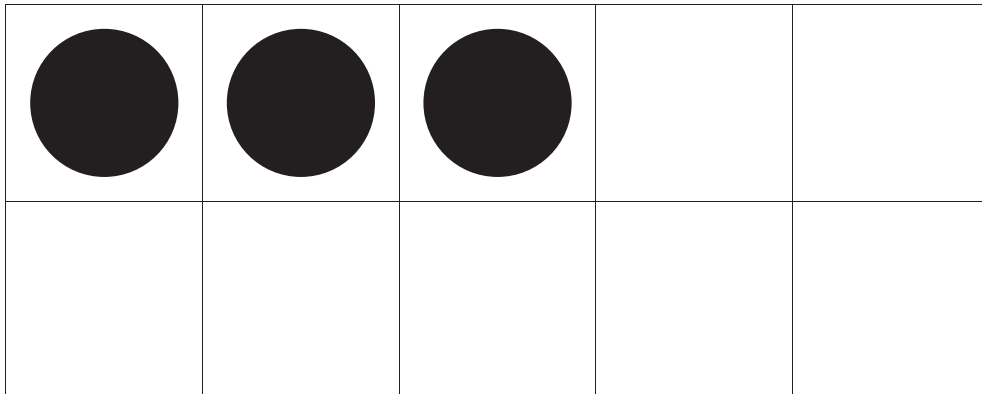
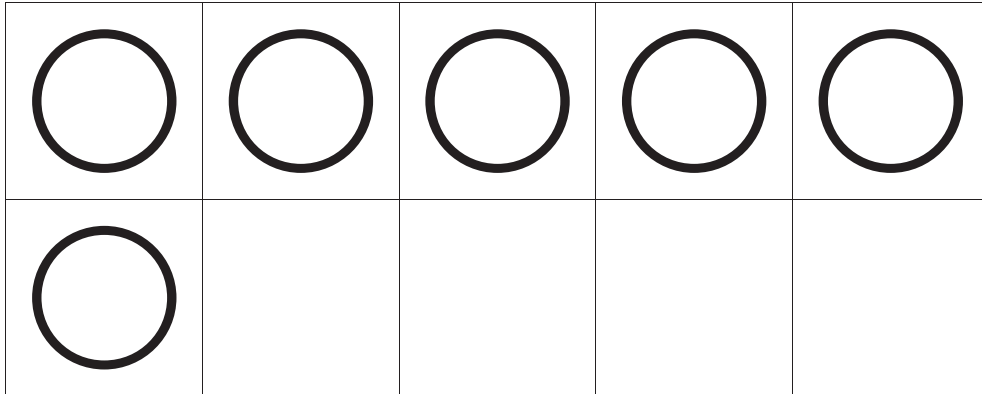


$$6 - 2 = \boxed{3}$$

ひきざん
引き算

くろまる かぞ ひきざん
黒丸を数えて引き算 (STEP2) **答え**

くろまる かず かぞ けいさん
黒丸の数を数えながら計算しましょう。













$$6 - 3 = \boxed{3}$$

ひきざん
引き算

くろまる かぞ ひきざん
黒丸を数えて引き算 (STEP2) **答え**

くろまる かず かぞ けいさん
黒丸の数を数えながら計算しましょう。

| | | | | |
|---|---|---|--|---|
|  |  |  |  |  |
|  | | | | |


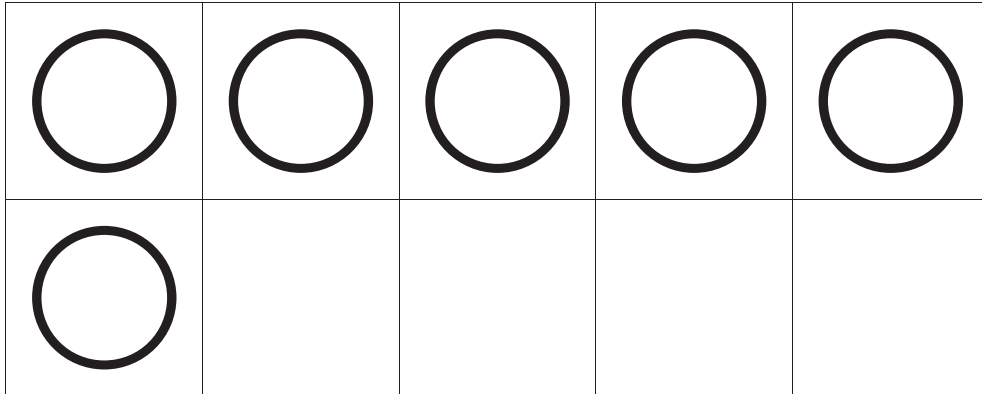
| | | | | |
|---|---|---|--|--|
|  |  |  |  | |
| | | | | |

$$6 - 4 = \boxed{2}$$

ひきざん
引き算

くろまる かぞ ひきざん
黒丸を数えて引き算 (STEP2) **答え**

くろまる かず かぞ けいさん
黒丸の数を数えながら計算しましょう。


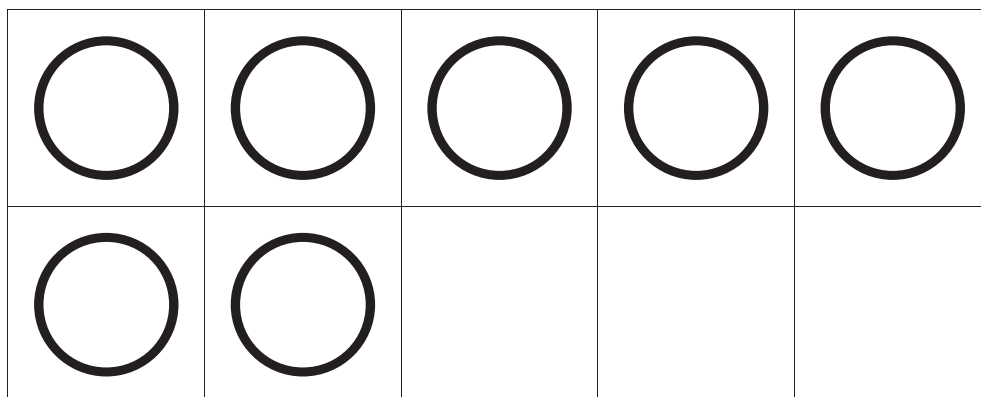


$$6 - 5 = \boxed{1}$$

ひきざん
引き算

くろまる かぞ ひ ざん
黒丸を数えて引き算 (STEP2) **答え**

くろまる かず かぞ けいさん
黒丸の数を数えながら計算しましょう。


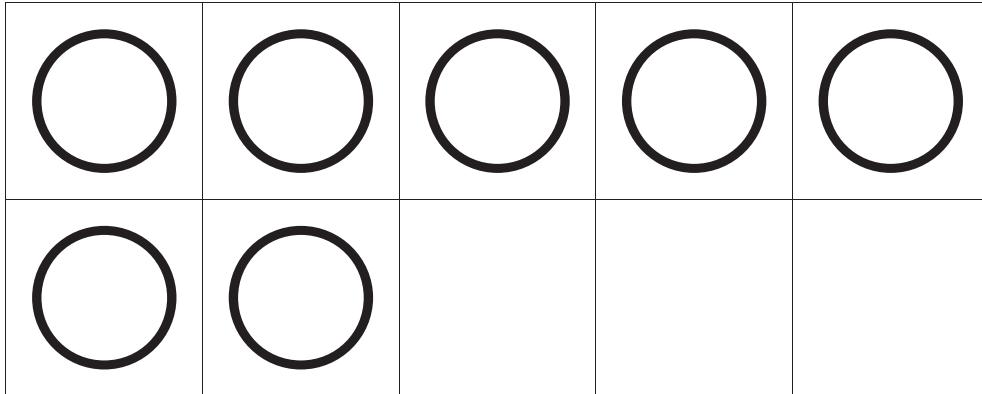


$$7 - 1 = 6$$

ひきざん
引き算

くろまる かぞ ひきざん
黒丸を数えて引き算 (STEP2) **答え**

くろまる かず かぞ けいさん
黒丸の数を数えながら計算しましょう。

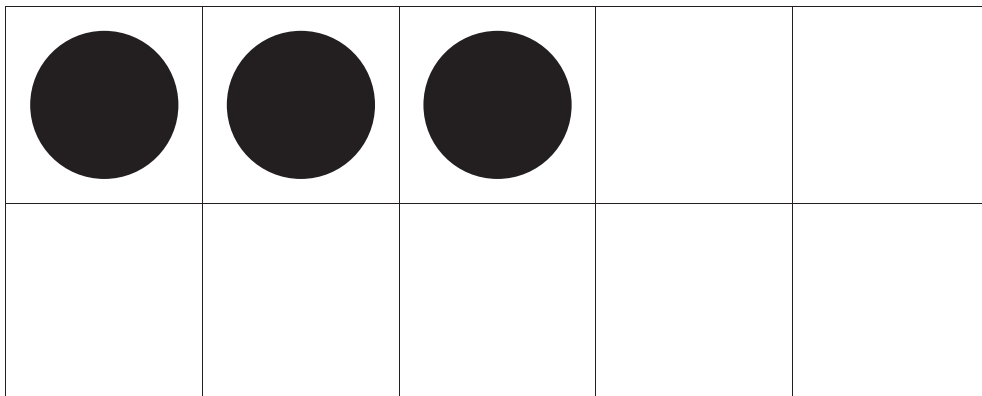
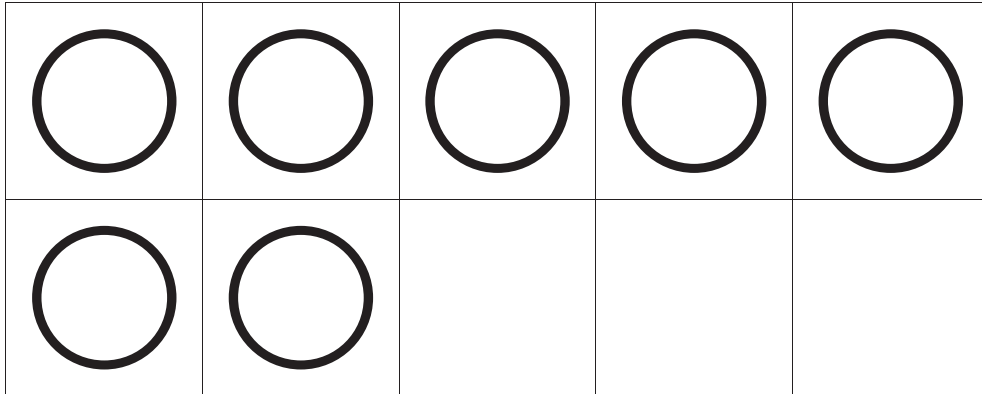


$$7 - 2 = \boxed{5}$$

ひき算
ひき算

くろまる かぞ ひき算 (STEP2) 答え

くろまる かず かぞ けいさん
黒丸の数を数えながら計算しましょう。


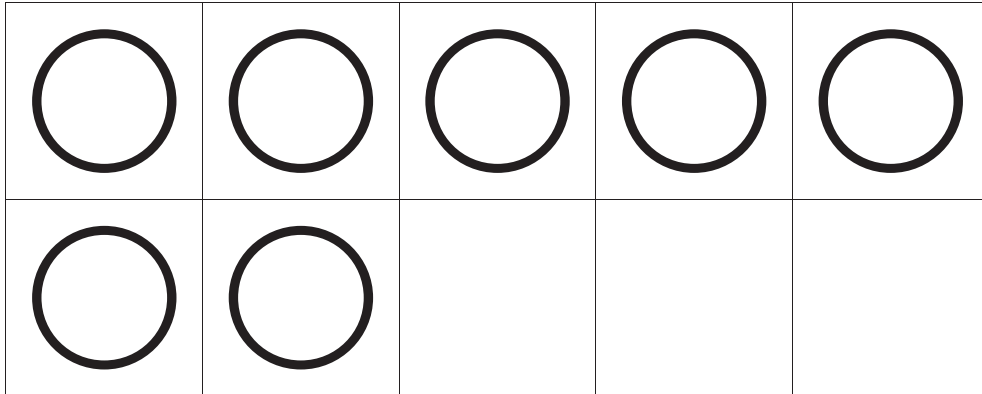


$$7 - 3 = 4$$

ひきざん
引き算

くろまる かぞ ひきざん
黒丸を数えて引き算 (STEP2) **答え**

くろまる かず かぞ けいさん
黒丸の数を数えながら計算しましょう。


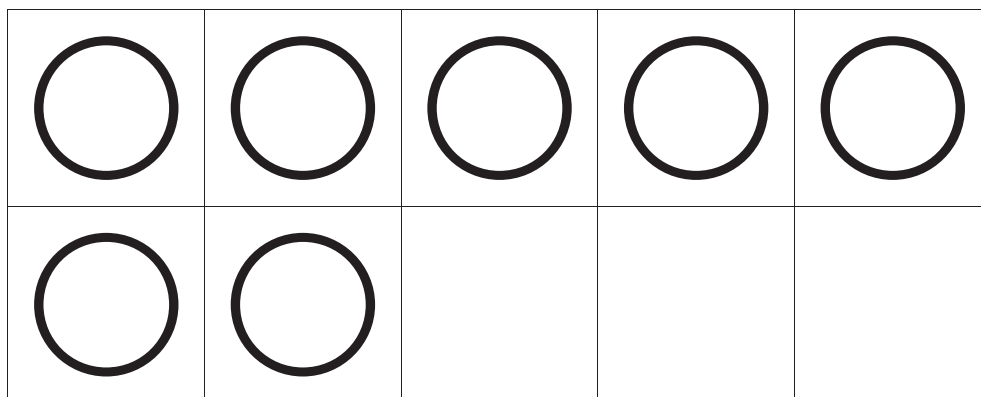


$$7 - 4 = \boxed{3}$$

ひきざん
引き算

くろまる かぞ ひきざん
黒丸を数えて引き算 (STEP2) **答え**

くろまる かず かぞ けいさん
黒丸の数を数えながら計算しましょう。


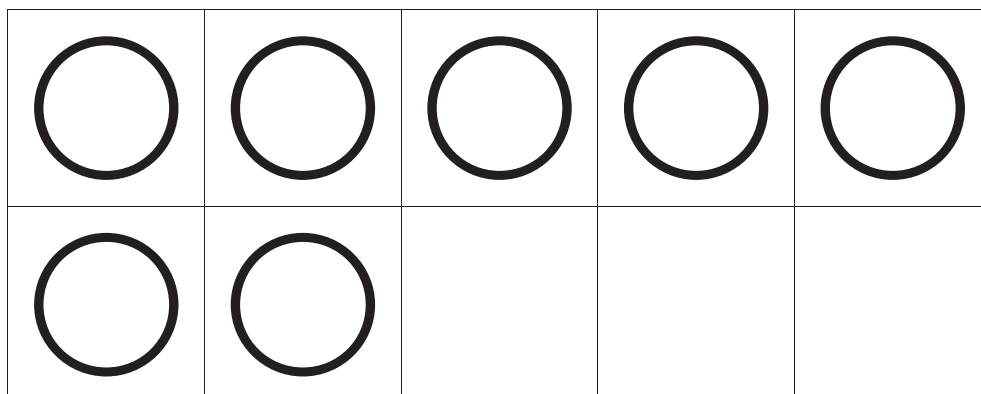


$$7 - 5 = \boxed{2}$$

ひきざん
引き算

くろまる かぞ ひきざん
黒丸を数えて引き算 (STEP2) **答え**

くろまる かず かぞ けいさん
黒丸の数を数えながら計算しましょう。


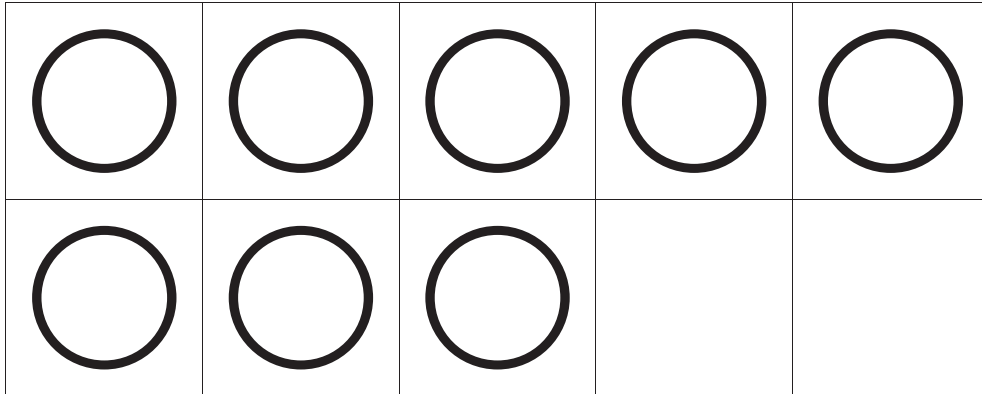


$$7 - 6 = \boxed{\text{1}}$$

ひきざん
引き算

くろまる かぞ ひ ざん
黒丸を数えて引き算 (STEP2) **答え**

くろまる かず かぞ けいさん
黒丸の数を数えながら計算しましょう。


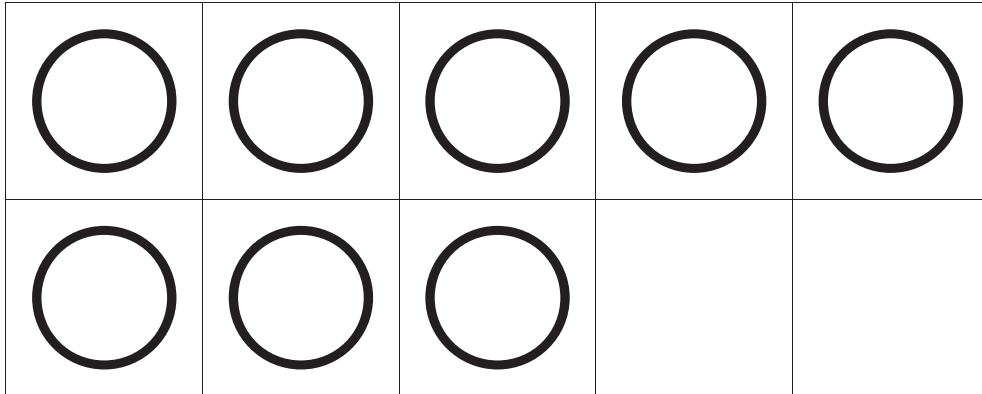


$$8 - 1 = 7$$

ひきざん
引き算

くろまる かぞ ひきざん
黒丸を数えて引き算 (STEP2) **答え**

くろまる かず かぞ けいさん
黒丸の数を数えながら計算しましょう。

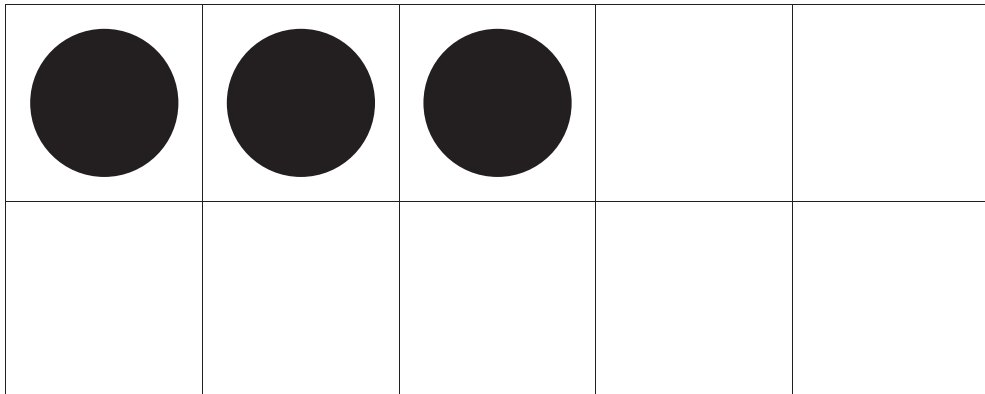
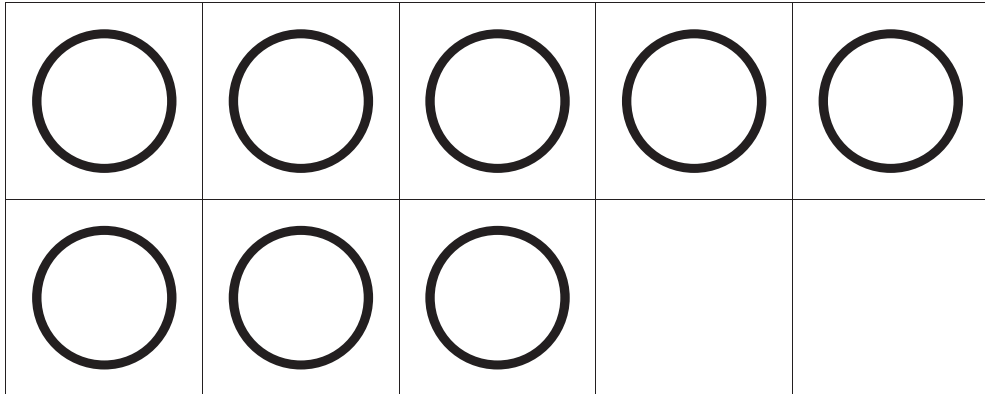


$$8 - 2 = \boxed{6}$$

ひきざん
引き算

くろまる かぞ ひ ざん
黒丸を数えて引き算 (STEP2) **答え**

くろまる かず かぞ けいさん
黒丸の数を数えながら計算しましょう。


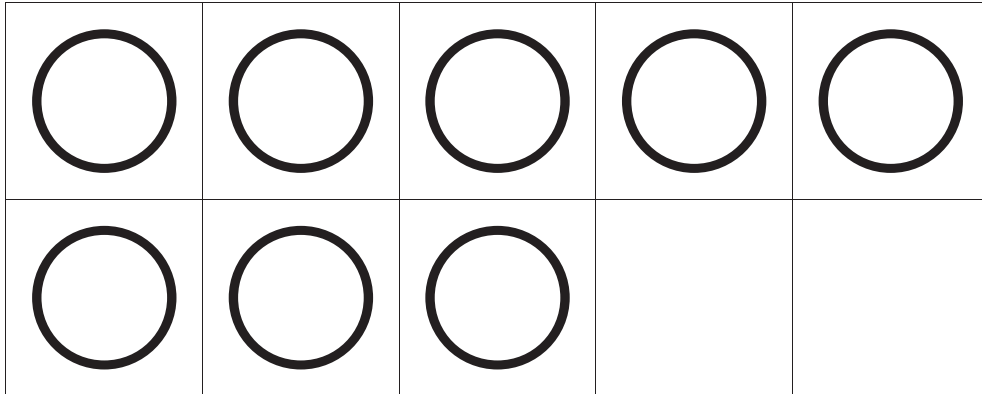


$$8 - 3 = 5$$

ひきざん
引き算

くろまる かぞ ひ ざん
黒丸を数えて引き算 (STEP2) **答え**

くろまる かず かぞ けいさん
黒丸の数を数えながら計算しましょう。


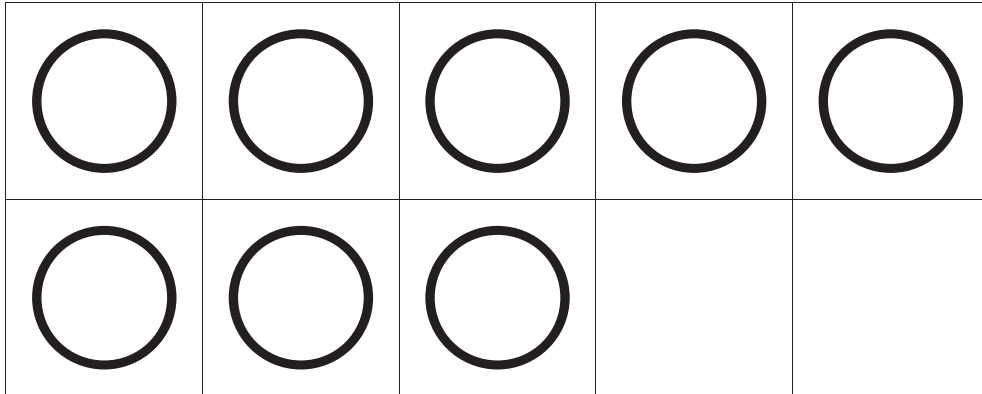


$$8 - 4 = 4$$

ひき算
ひき算

くろまる かぞ ひき ざん
黒丸を数えて引き算 (STEP2) 答え

くろまる かず かぞ けいさん
黒丸の数を数えながら計算しましょう。


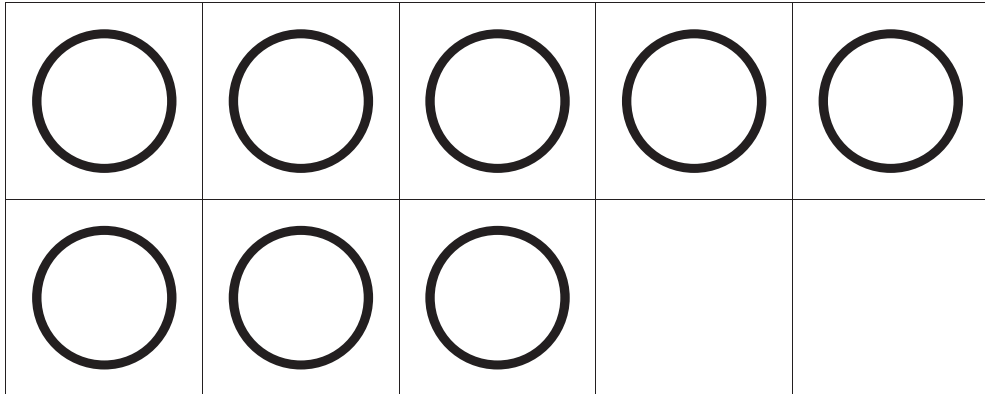


$$8 - 5 = 3$$

ひ ざん
引き算

くろまる かぞ ひ ざん
黒丸を数えて引き算 (STEP2) **こた 答え**

くろまる かず かぞ けいさん
黒丸の数を数えながら計算しましょう。


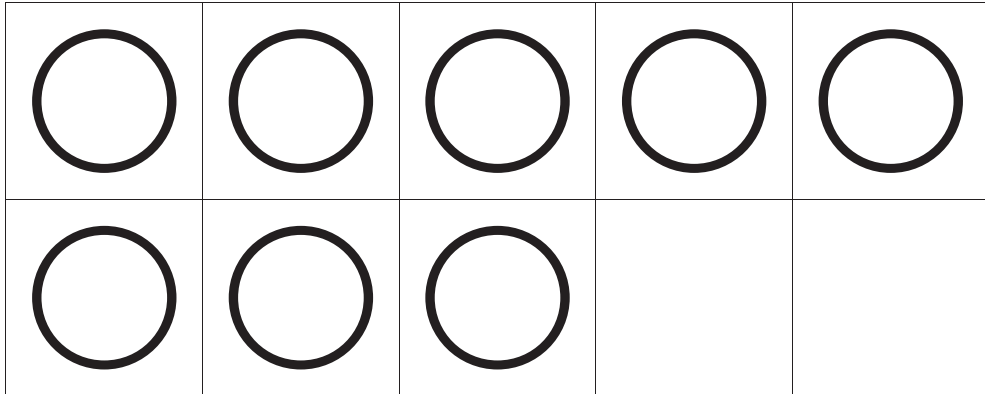


$$8 - 6 = \boxed{2}$$

ひきざん
引き算

くろまる かぞ ひきざん
黒丸を数えて引き算 (STEP2) **答え**

くろまる かず かぞ けいさん
黒丸の数を数えながら計算しましょう。





$$8 - 7 = \boxed{1}$$

ひきざん
引き算

くろまる かぞ ひきざん
黒丸を数えて引き算 (STEP2) **答え**

くろまる かず かぞ けいさん
黒丸の数を数えながら計算しましょう。





$$9 - 1 = 8$$

ひきざん
引き算

くろまる かぞ ひきざん
黒丸を数えて引き算 (STEP2) **答え**

くろまる かず かぞ けいさん
黒丸の数を数えながら計算しましょう。

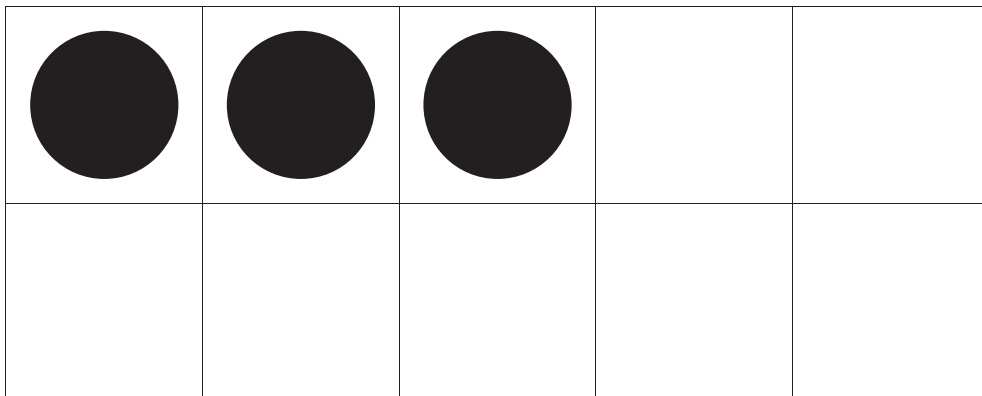



$$9 - 2 = \boxed{7}$$

ひきざん
引き算

くろまる かぞ ひきざん
黒丸を数えて引き算 (STEP2) **答え**

くろまる かず かぞ けいさん
黒丸の数を数えながら計算しましょう。





$$9 - 3 = \boxed{6}$$

ひきざん
引き算

くろまる かぞ ひきざん
黒丸を数えて引き算 (STEP2) **答え**

くろまる かず かぞ けいさん
黒丸の数を数えながら計算しましょう。





$$9 - 4 = \boxed{5}$$

ひきざん
引き算

くろまる かぞ ひきざん
黒丸を数えて引き算 (STEP2) **こたえ**

くろまる かず かぞ けいさん
黒丸の数を数えながら計算しましょう。





$$9 - 5 = \boxed{4}$$

ひきざん
引き算

くろまる かぞ ひきざん
黒丸を数えて引き算 (STEP2) **答え**

くろまる かず かぞ けいさん
黒丸の数を数えながら計算しましょう。





$$9 - 6 = \boxed{3}$$

ひきざん
引き算

くろまる かぞ ひきざん
黒丸を数えて引き算 (STEP2) **こたえ**
答え

くろまる かず かぞ けいさん
黒丸の数を数えながら計算しましょう。





$$9 - 7 = \boxed{2}$$

ひきざん
引き算

くろまる かぞ ひきざん
黒丸を数えて引き算 (STEP2) **答え**

くろまる かず かぞ けいさん
黒丸の数を数えながら計算しましょう。



$$9 - 8 = 1$$