月　　日

かず
数

黒丸を数えて足し算（STEP1）答え

黒丸の数を数えながら計算しましょう。

問1

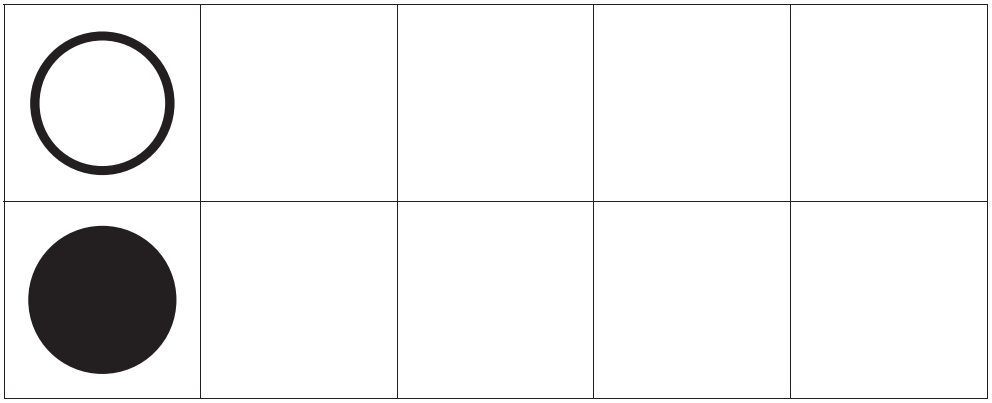

1 ＋ 1 ＝ 2

問2

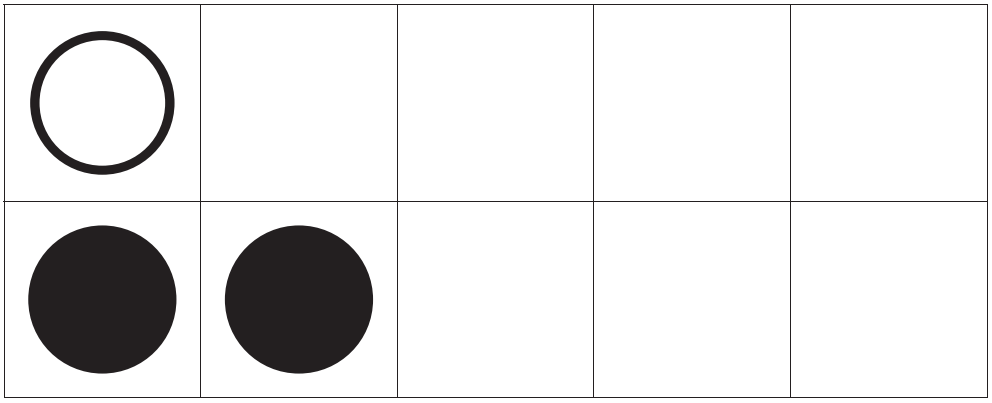

1 ＋ 2 ＝ 3

かず
数

黒丸を数えて足し算（STEP1）答え

黒丸の数を数えながら計算しましょう。

問1

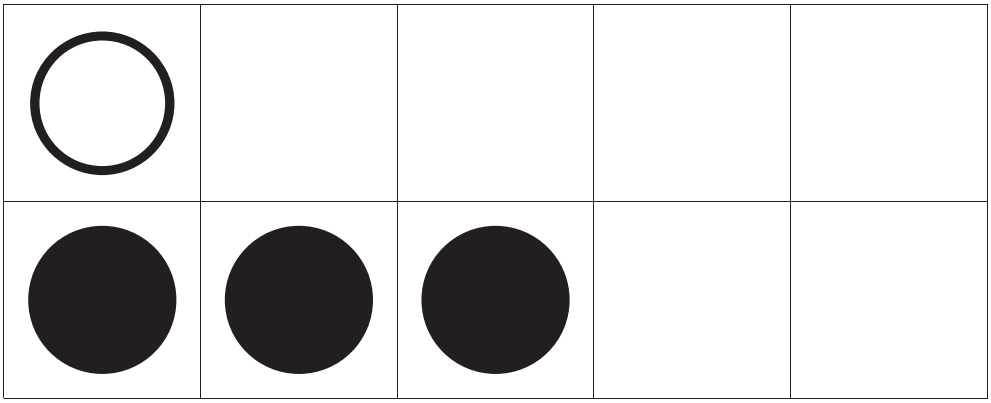

1 ＋ 3 ＝ 4

問2

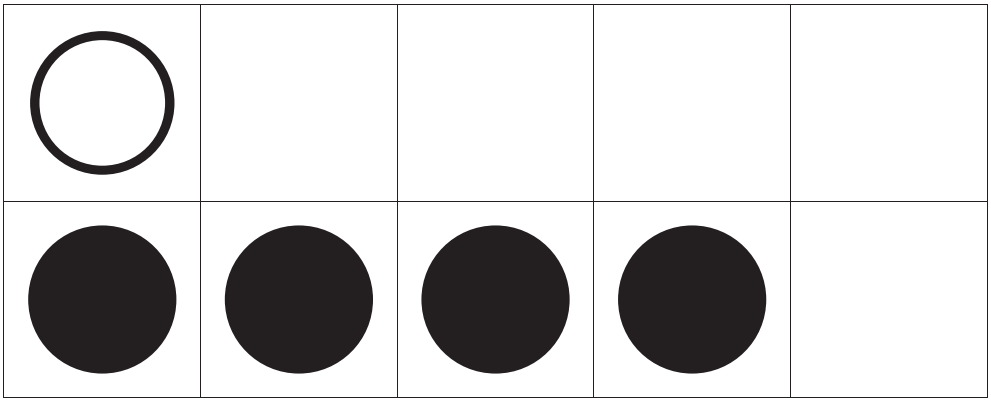

1 ＋ 4 ＝ 5

かず
数

黒丸を数えて足し算（STEP1）答え

黒丸の数を数えながら計算しましょう。

問1

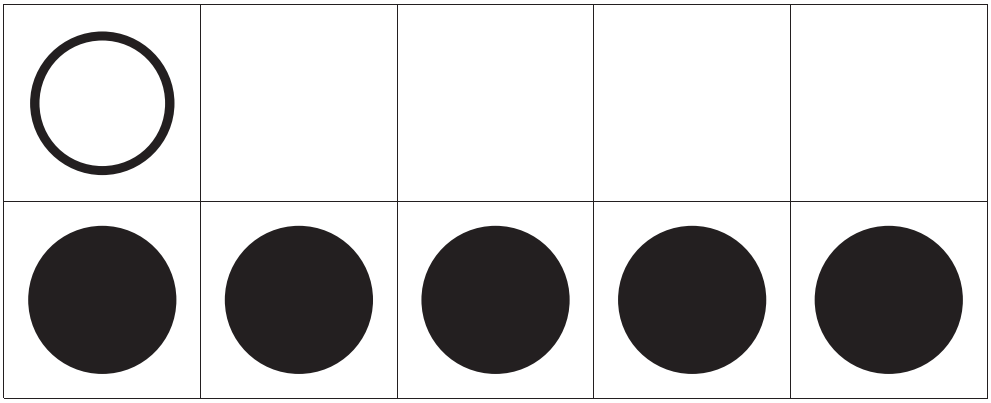

1 ＋ 5 ＝ 6

問2

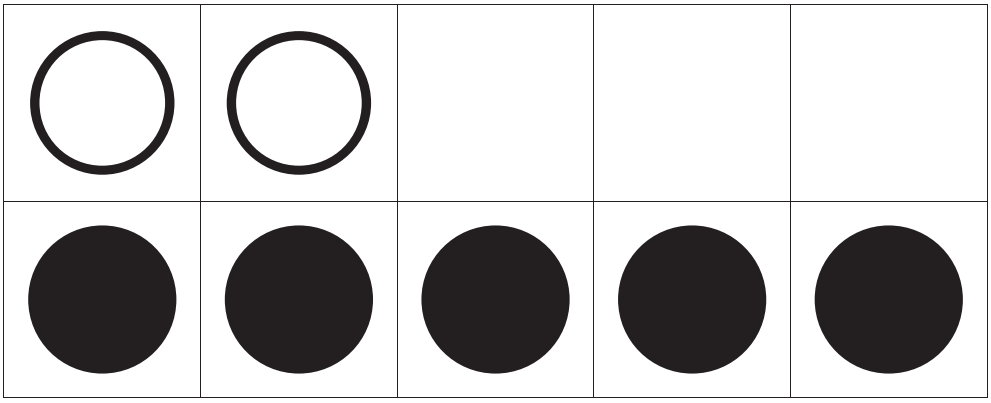

2 ＋ 5 ＝ 7

かず
数

黒丸を数えて足し算（STEP1）答え

黒丸の数を数えながら計算しましょう。

問1

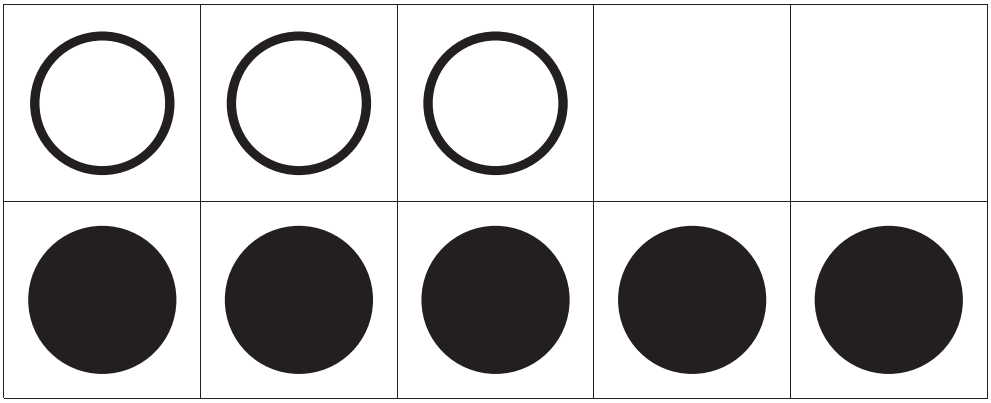

3 ＋ 5 ＝ 8

問2

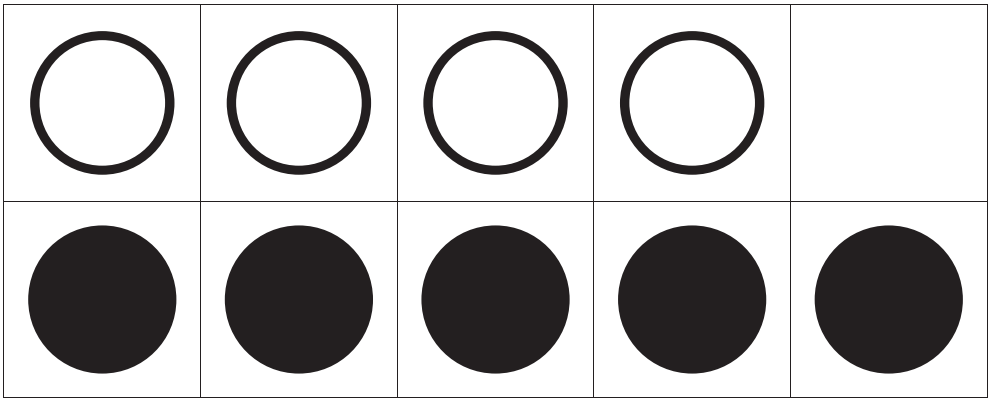

4 ＋ 5 ＝ 9

かず
数

黒丸を数えて足し算（STEP1）答え

黒丸の数を数えながら計算しましょう。

問1

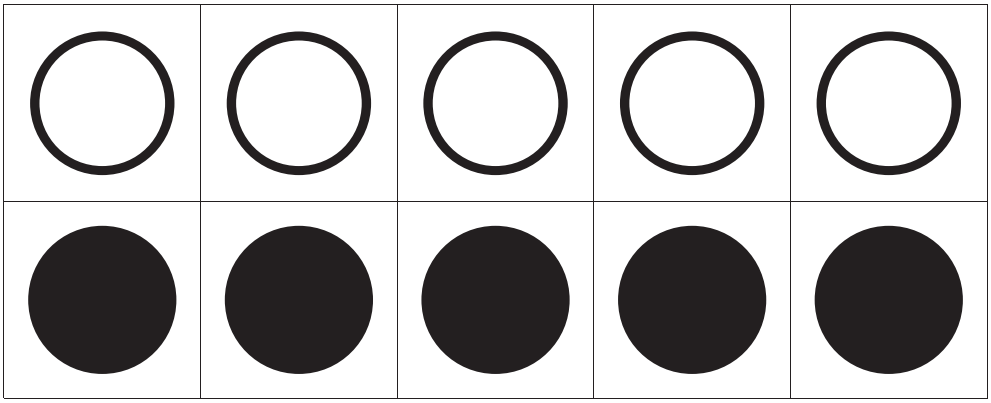

5 ＋ 5 ＝ 10

問2

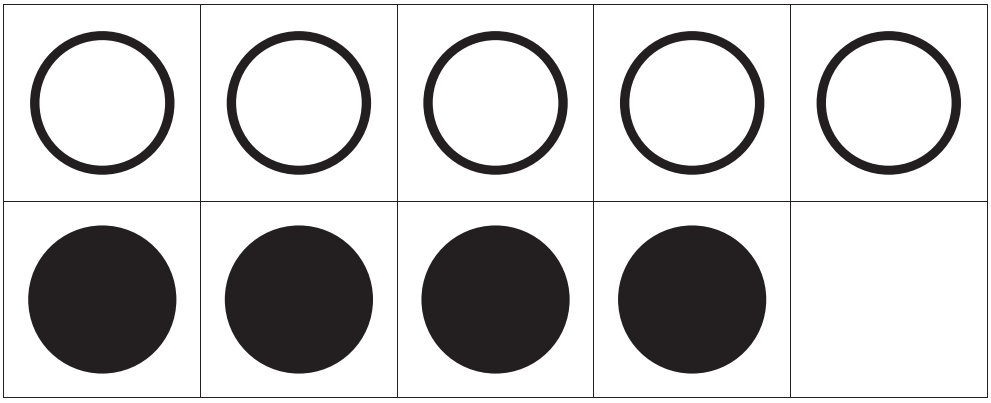

5 ＋ 4 ＝ 9

かず
数

黒丸を数えて足し算（STEP1）答え

黒丸の数を数えながら計算しましょう。

問1

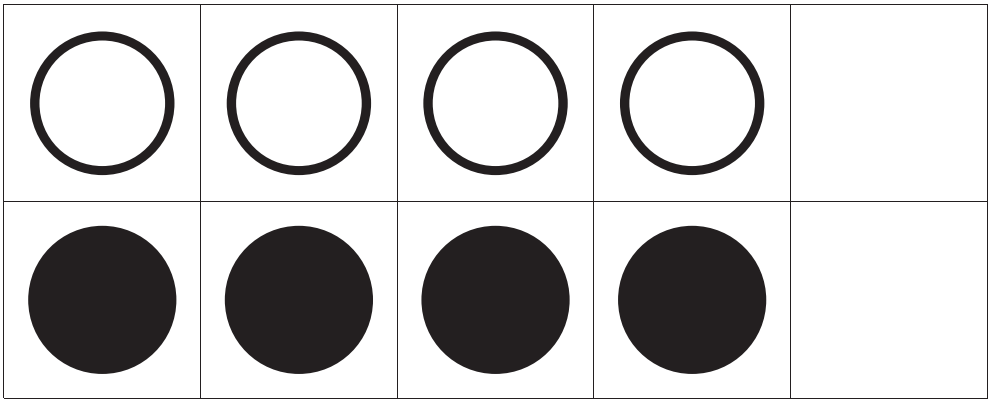

4 ＋ 4 ＝ 8

問2

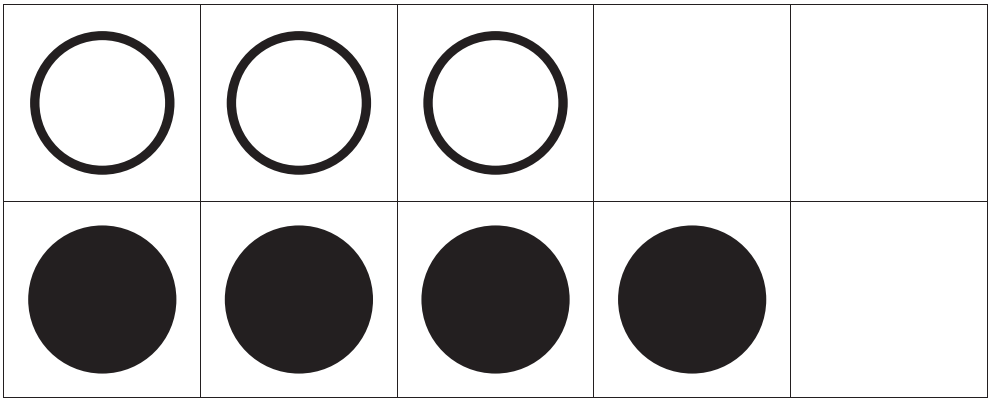

3 ＋ 4 ＝ 7

かず
数

黒丸を数えて足し算（STEP1）答え

黒丸の数を数えながら計算しましょう。

問1

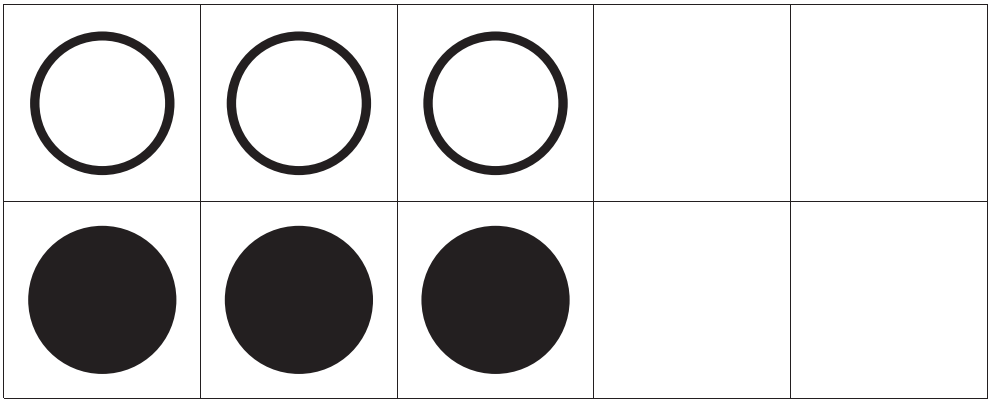

3 ＋ 3 ＝ 6

問2

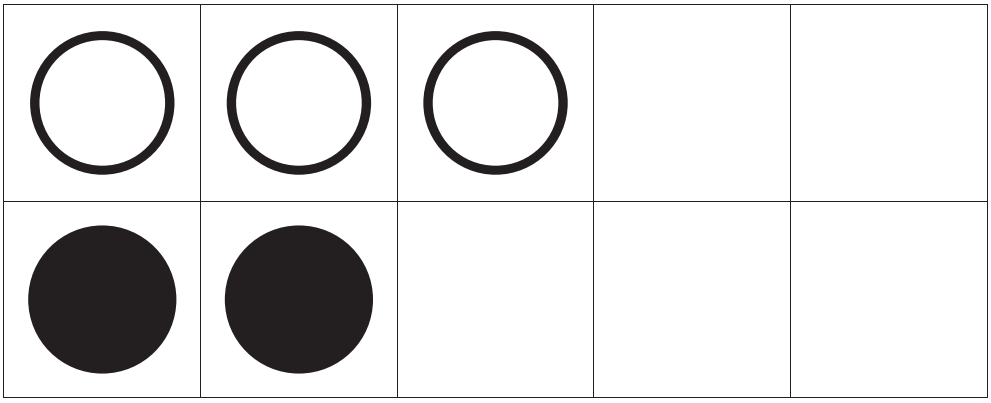

3 ＋ 2 ＝ 5

かず
数

黒丸を数えて足し算（STEP1）答え

黒丸の数を数えながら計算しましょう。

問1

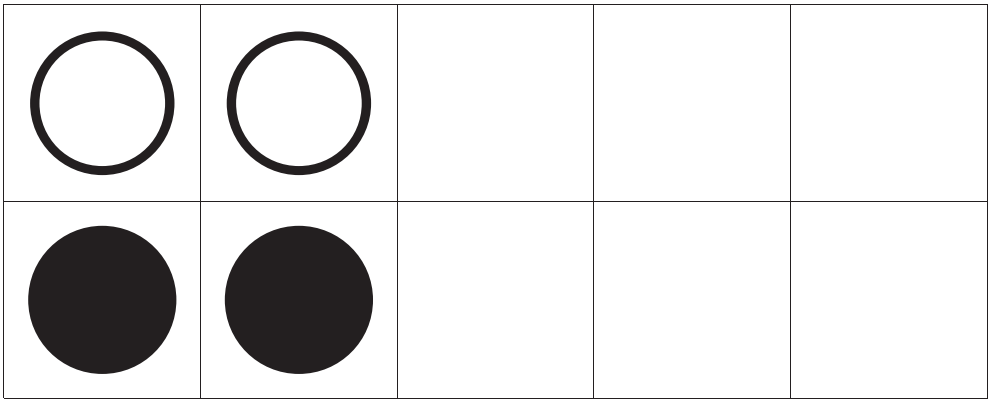

2 ＋ 2 ＝ 4

問2

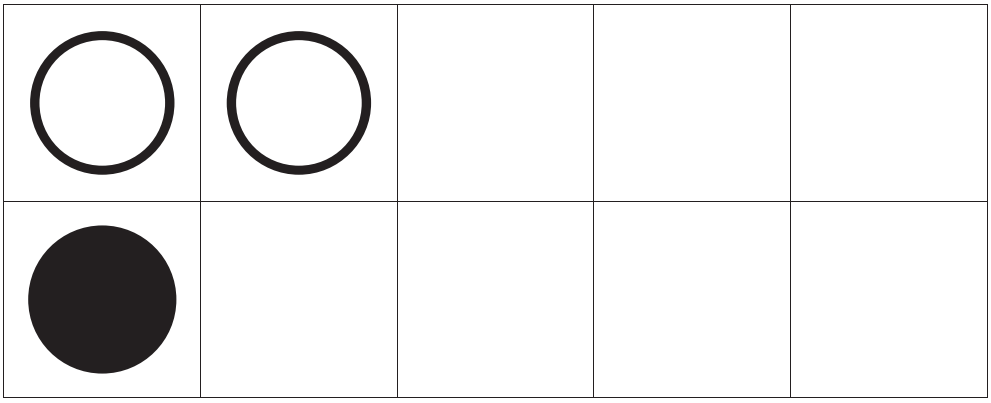

2 ＋ 1 ＝ 3

かず
数

黒丸を数えて足し算（STEP1）答え

黒丸の数を数えながら計算しましょう。

問1

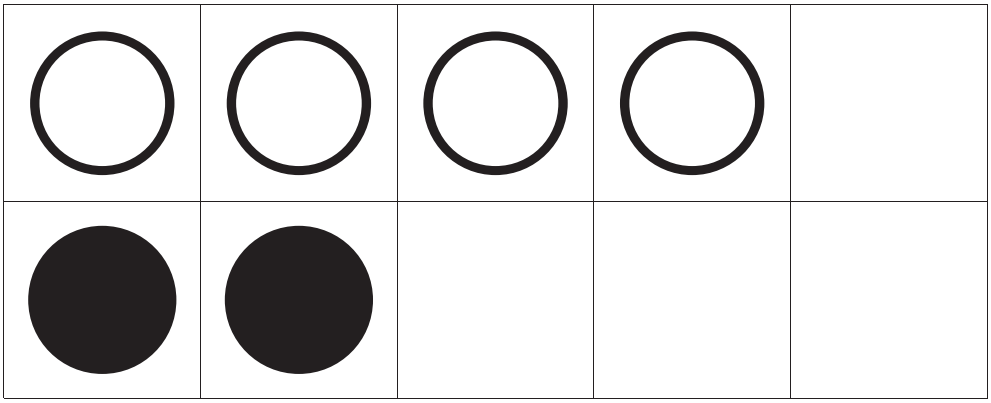

4 ＋ 2 ＝ 6

問2

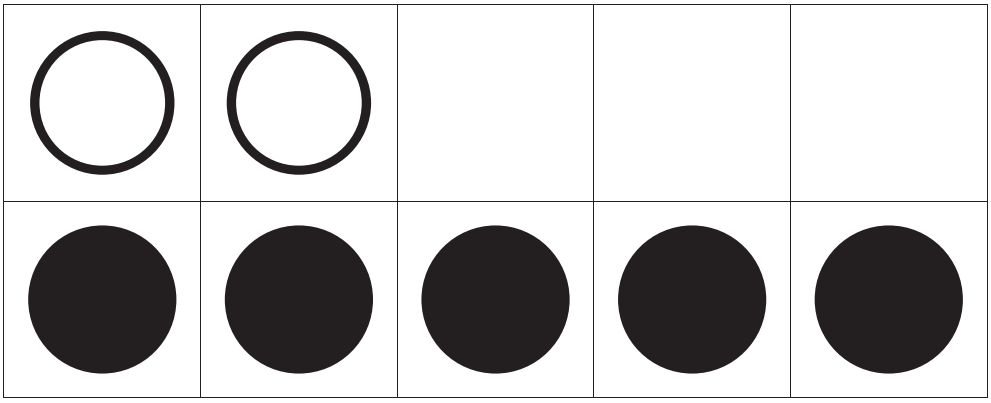

2 ＋ 5 ＝ 7

かず
数

黒丸を数えて足し算（STEP1）答え

黒丸の数を数えながら計算しましょう。

問1

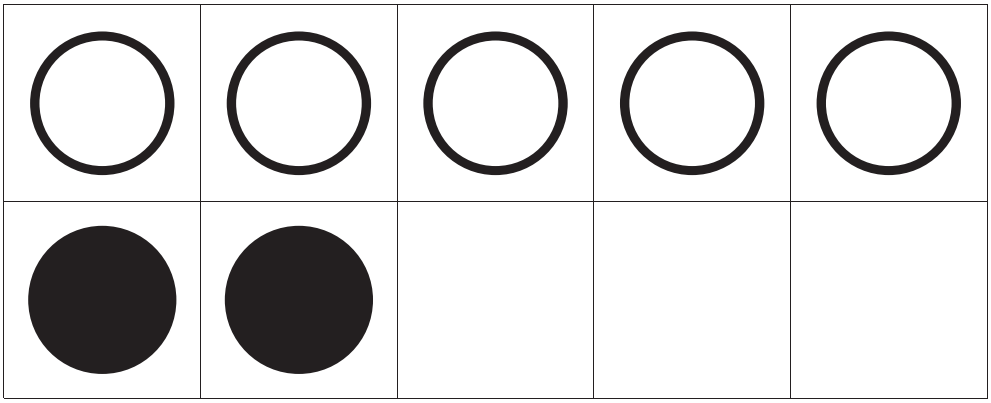

5 ＋ 2 ＝ 7

問2

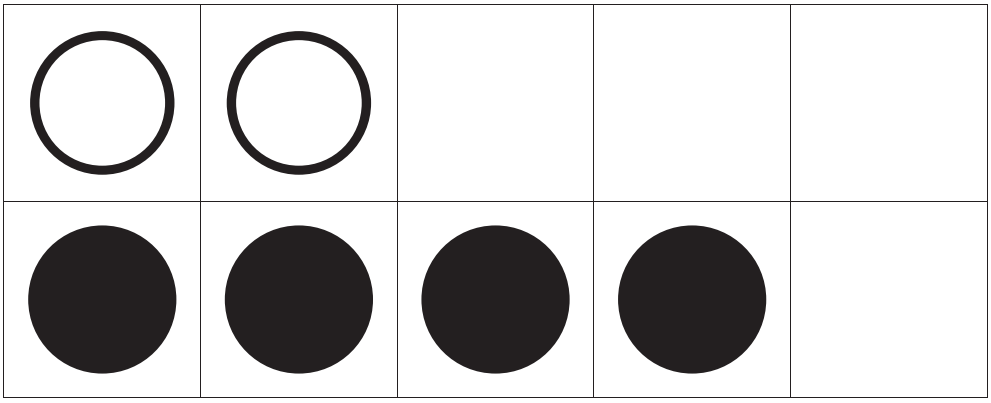

2 ＋ 4 ＝ 6