かず
数

黒丸を数えて数を書く（STEP4）

黒丸の数を数えて その数を書きましょう。

問1

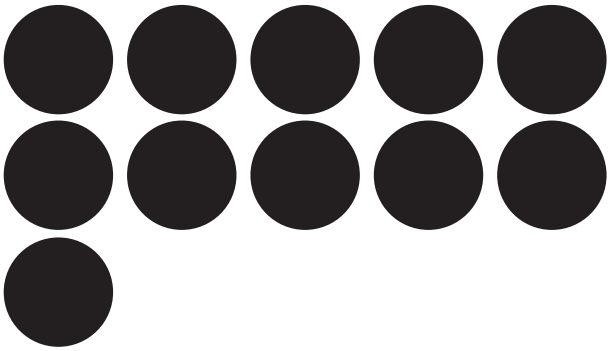

問2

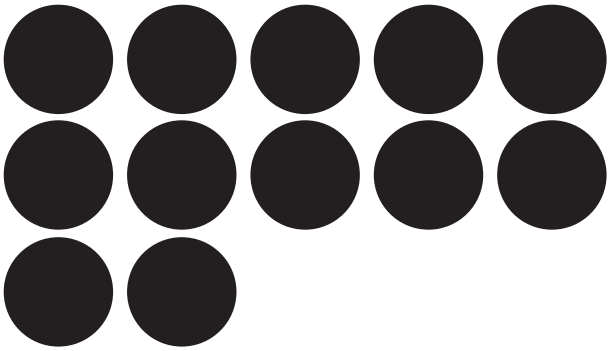

問3

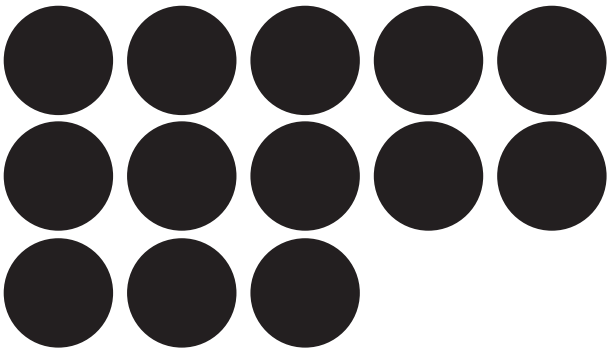

かず
数

黒丸を数えて数を書く（STEP4）

黒丸の数を数えて その数を書きましょう。

問1

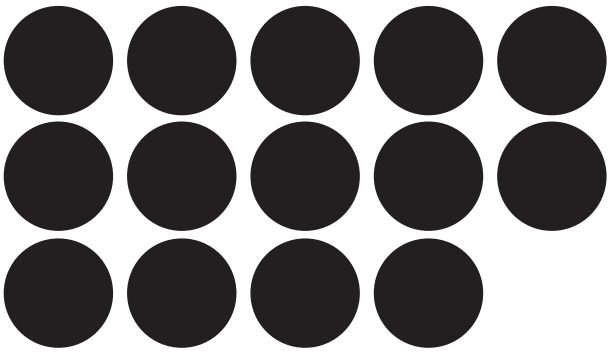

問2

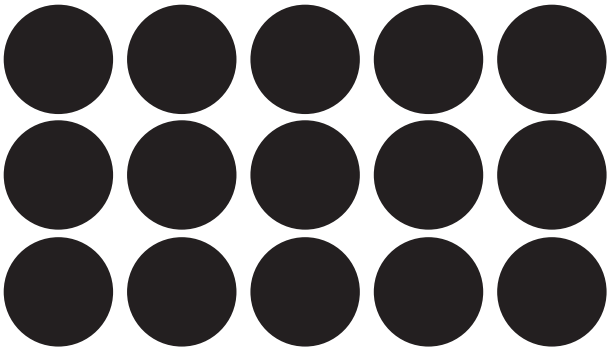

問3

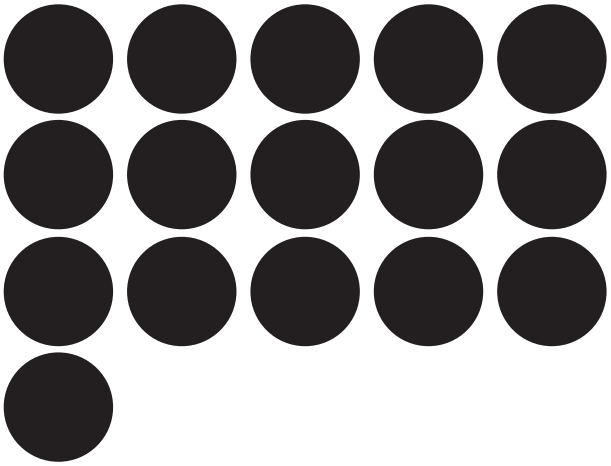

かず
数

黒丸を数えて数を書く（STEP4）

黒丸の数を数えて その数を書きましょう。

問1

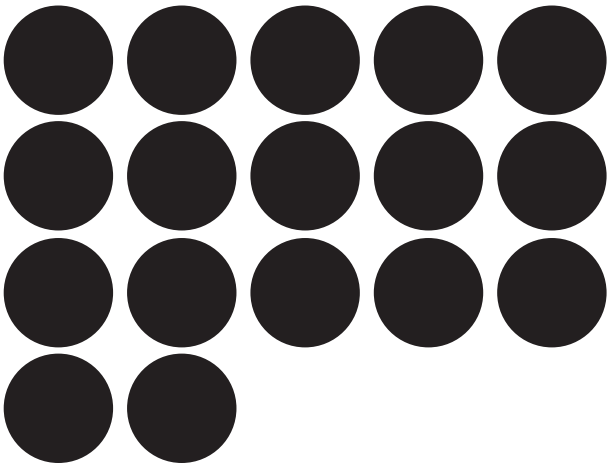

問2

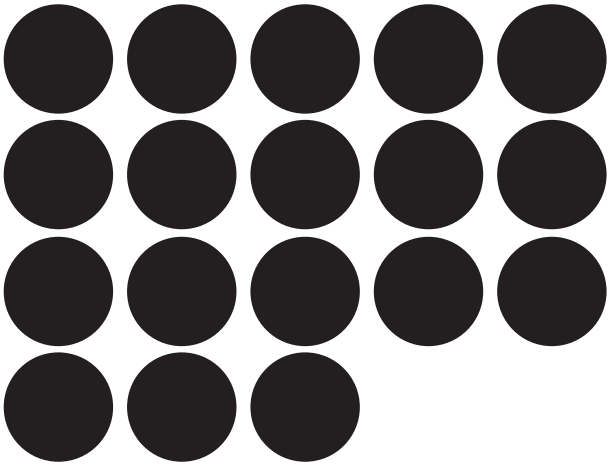

問3

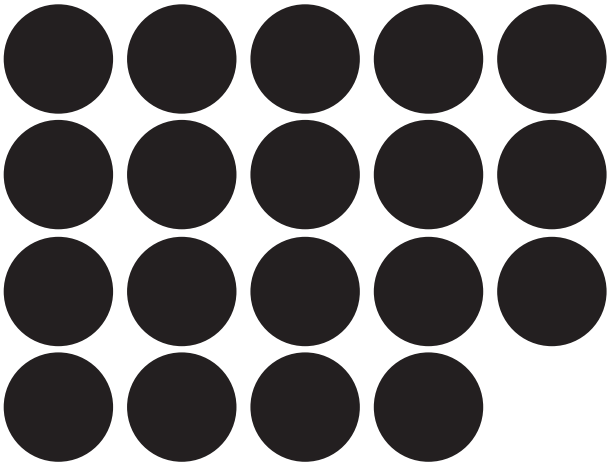

かず
数

黒丸を数えて数を書く（STEP4）

黒丸の数を数えて その数を書きましょう。

問1

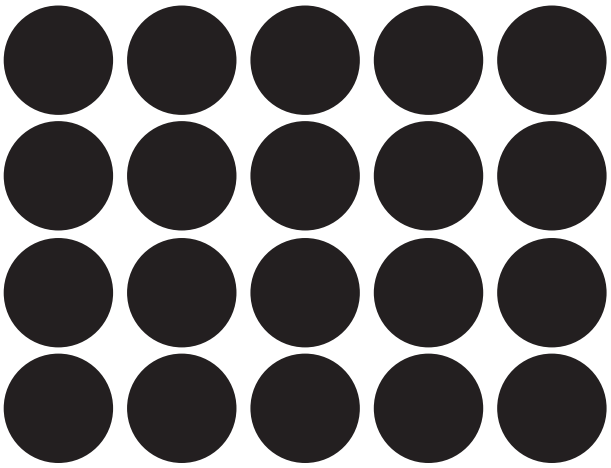

問2

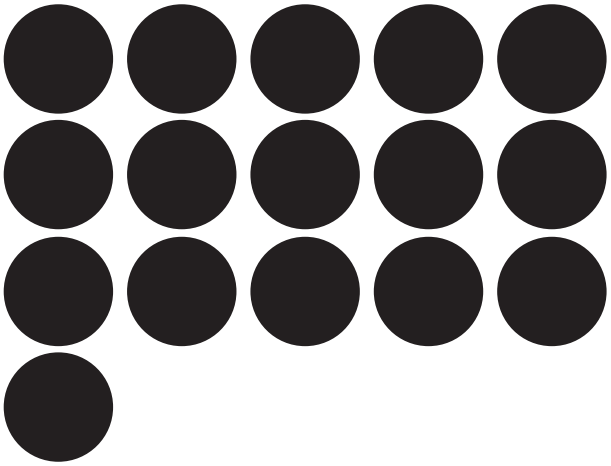

問3

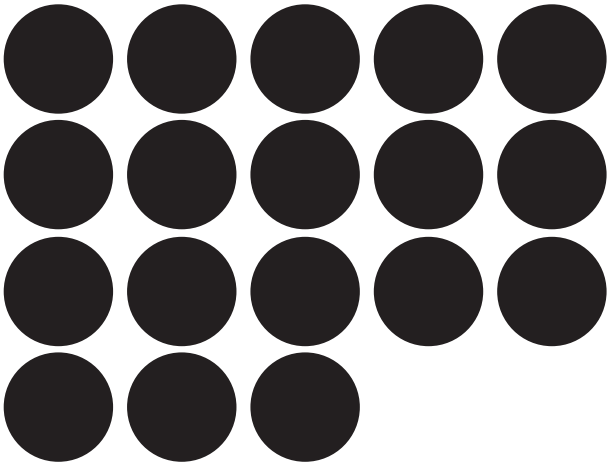

かず
数

黒丸を数えて数を書く（STEP4）

黒丸の数を数えて その数を書きましょう。

問1

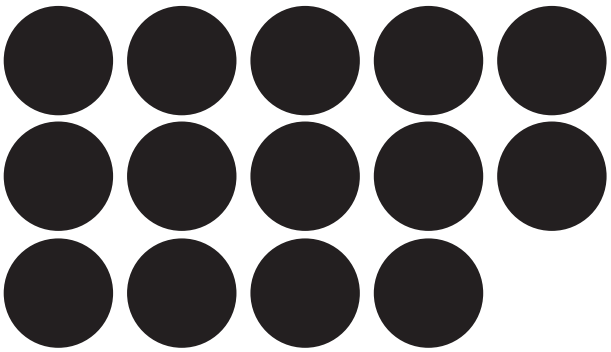

問2

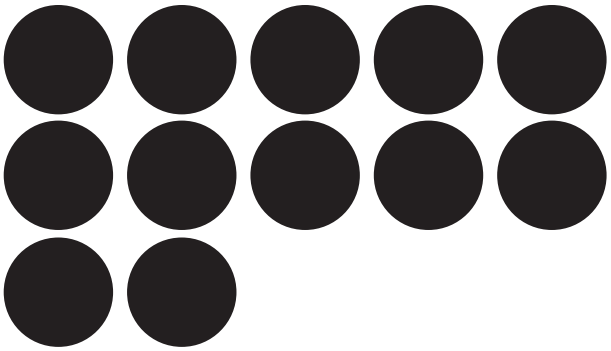

問3

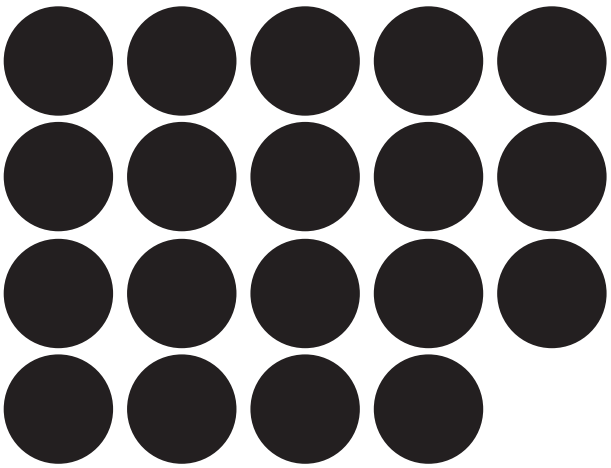

かず
数

黒丸を数えて数を書く（STEP4）

黒丸の数を数えて その数を書きましょう。

問1

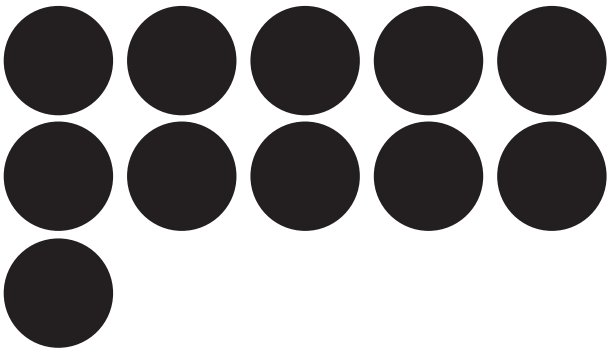

問2

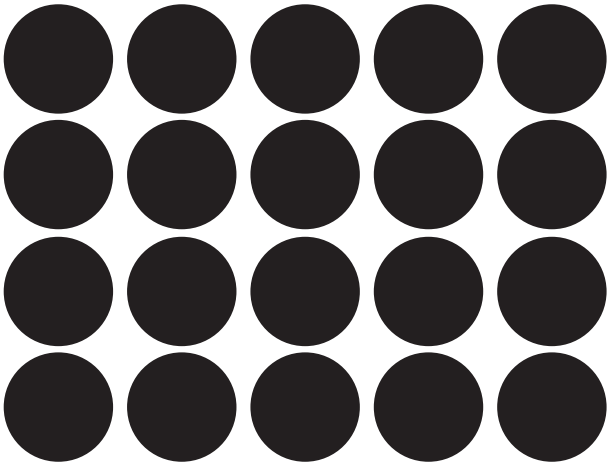

問3

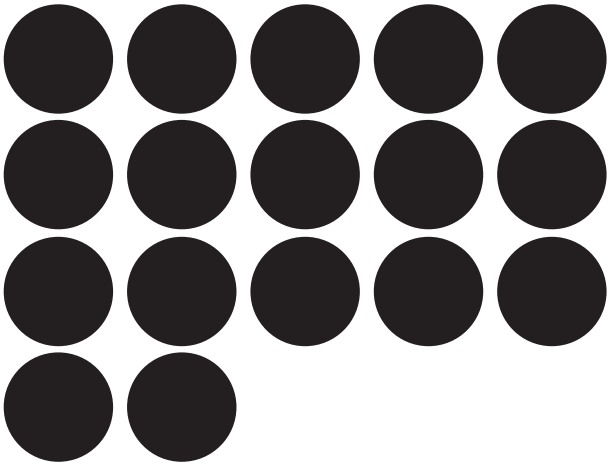