積み木を真上から見る問題　（答え）

左の積み木を真上から見たらどのような形に見えますか？
正しい見え方に○、別の見え方には×を書きましょう。

1

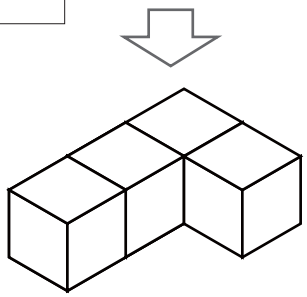

（ × ）

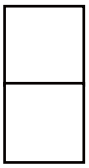

（ × ）

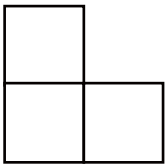

（ ○ ）

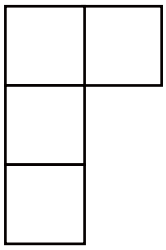

2

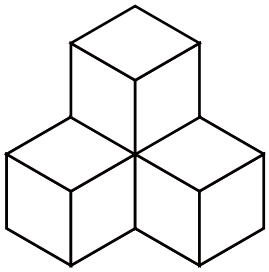

（ ○ ）

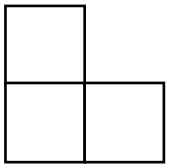

（ × ）

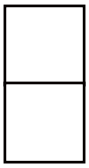

（ × ）

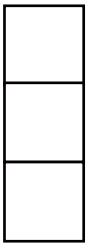

3

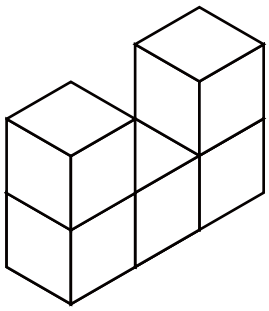

（ ○ ）

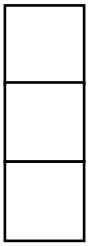

（ × ）

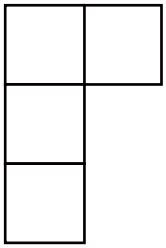

（ × ）

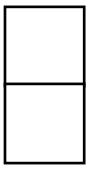

積み木を真上から見る問題　（答え）

左の積み木を真上から見たらどのような形に見えますか？
正しい見え方に○、別の見え方には×を書きましょう。

1

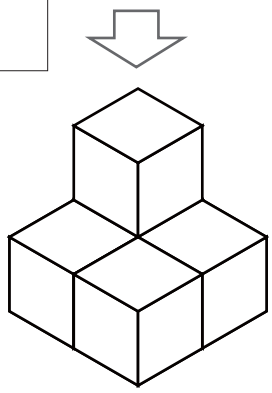

（ ○ ）

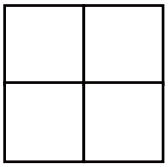

（ × ）

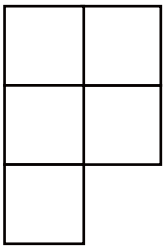

（ × ）

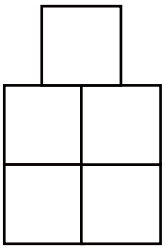

2

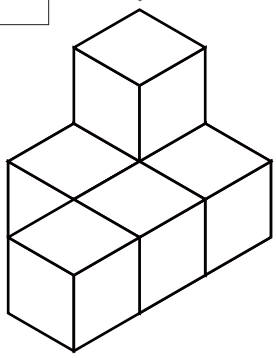

（ × ）

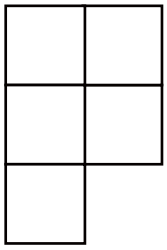

（ × ）

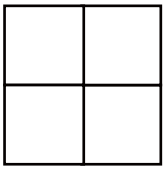

（ ○ ）

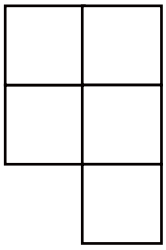

3

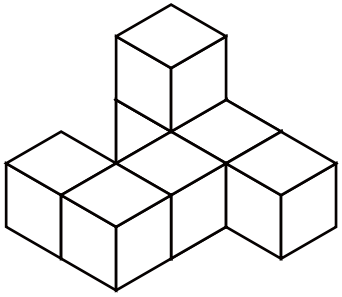

（ ○ ）

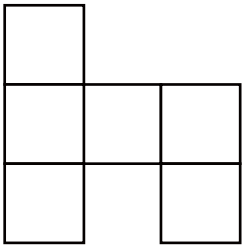

（ × ）

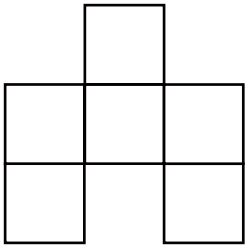

（ × ）

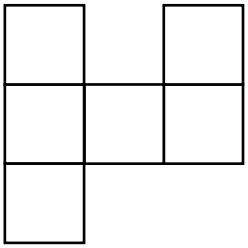

積み木を真上から見る問題　（答え）

左の積み木を真上から見たらどのような形に見えますか？
正しい見え方に○、別の見え方には×を書きましょう。

1

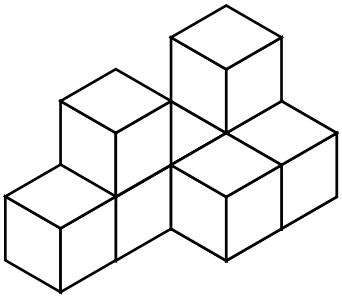

（ ○ ）

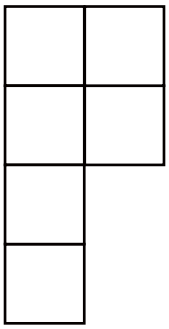

（ × ）

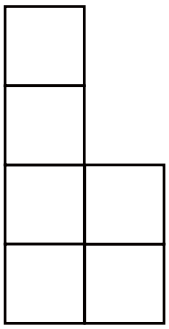

（ × ）

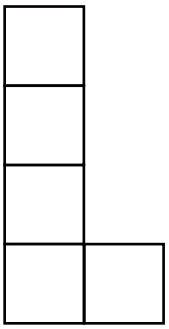

2

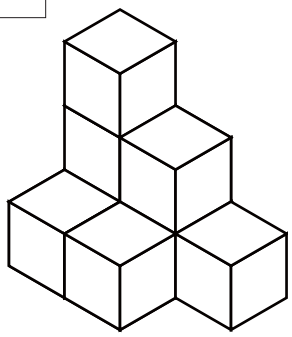

（ × ）

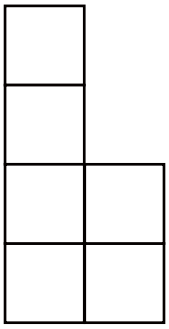

（ × ）

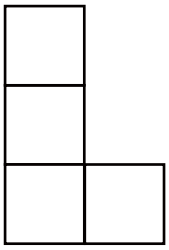

（ ○ ）

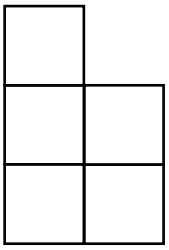

3

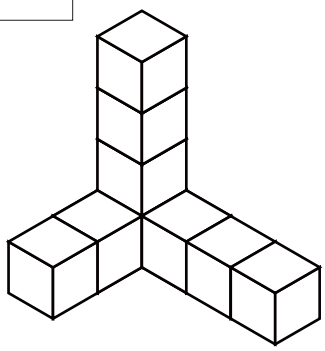

（ × ）

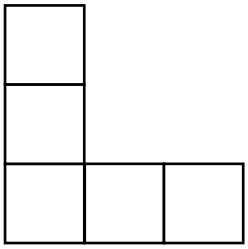

（ ○ ）

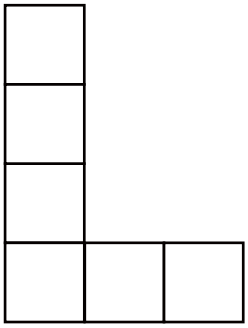

（ × ）

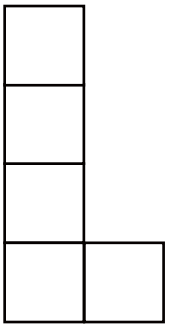

積み木を真上から見る問題　（答え）

左の積み木を真上から見たらどのような形に見えますか？
正しい見え方に○、別の見え方には×を書きましょう。

1

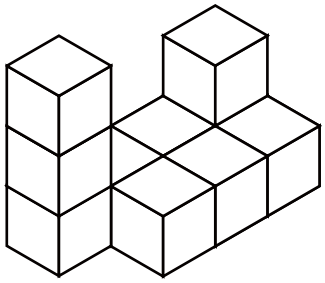

（ × ）

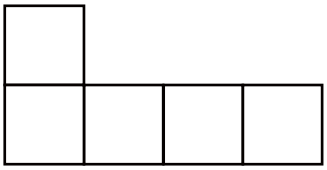

（ × ）

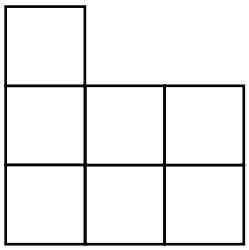

（ ○ ）

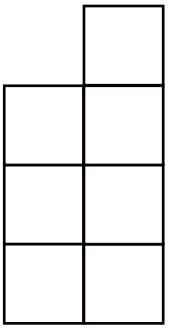

2

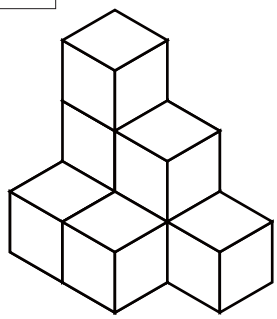

（ × ）

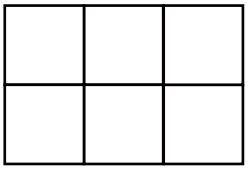

（ × ）

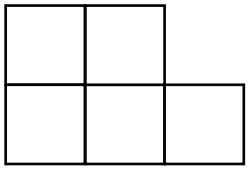

（ ○ ）

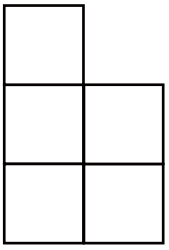

3

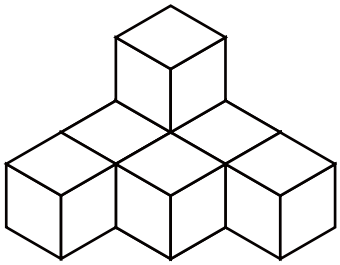

（ × ）

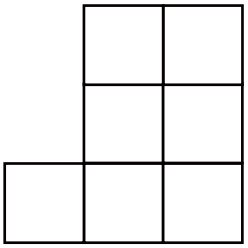

（ × ）

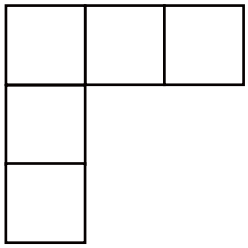

（ ○ ）

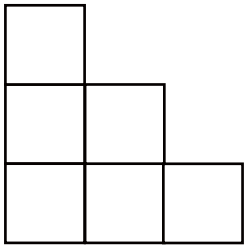