10個以上の積み木を数える問題 ①　（答え）

積み木（同じ大きさのブロック）を数えて（　）に数を書きましょう。

1

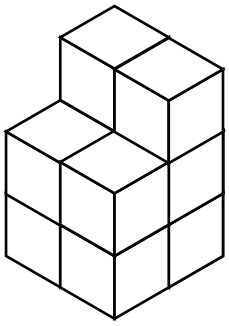

（10）

2

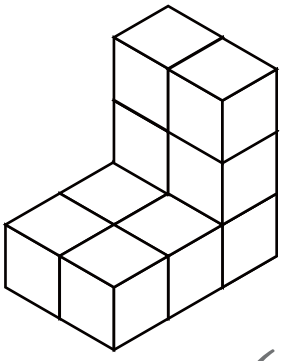

（10）

3

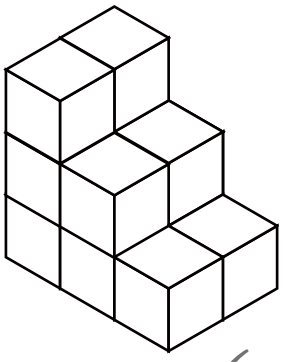

（12）

4

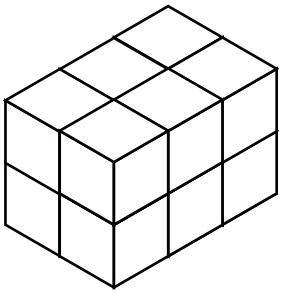

（12）

5

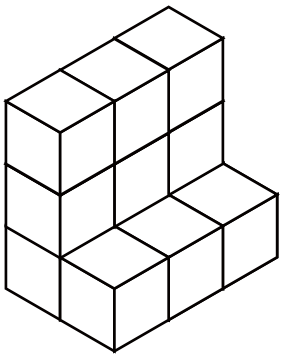

（12）

6

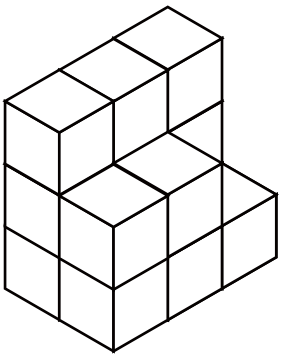

（14）

10個以上の積み木を数える問題 ①　（答え）

積み木（同じ大きさのブロック）を数えて（　）に数を書きましょう。

1

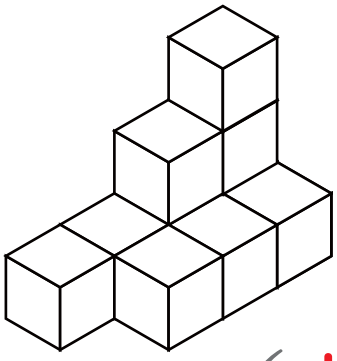

（10）

2

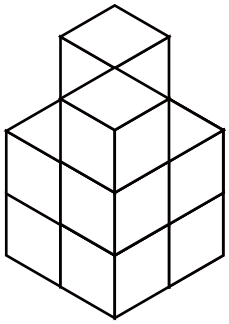

（10）

3

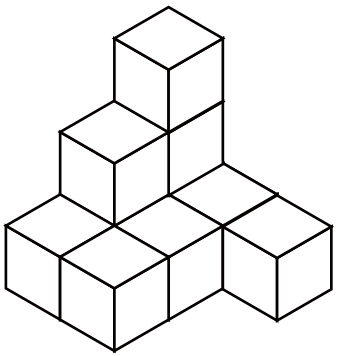

（10）

4

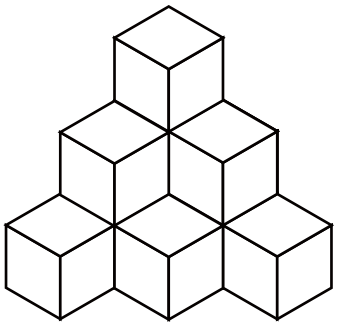

（10）

5

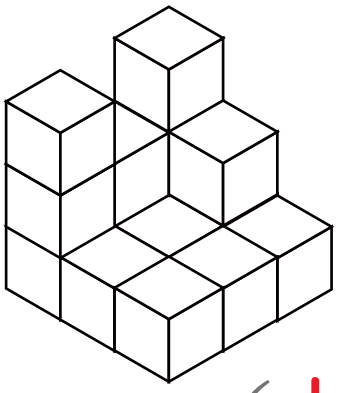

（15）

6

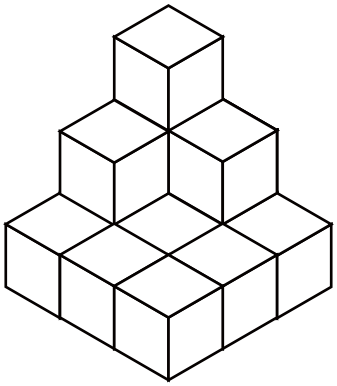

（13）

10個以上の積み木を数える問題 ①　（答え）

積み木（同じ大きさのブロック）を数えて（　）に数を書きましょう。

1

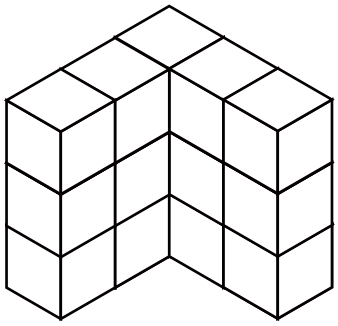

（15）

2

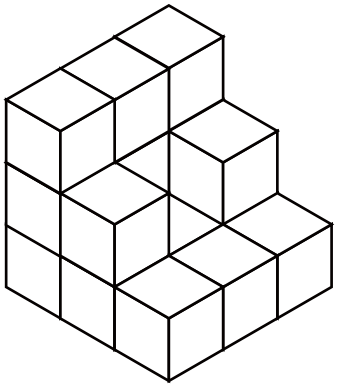

（17）

3

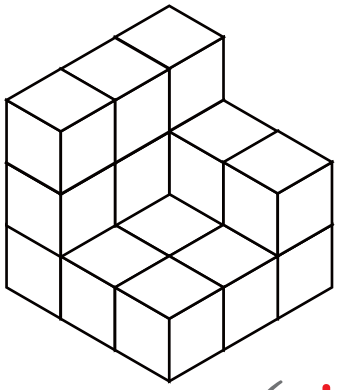

（17）

4

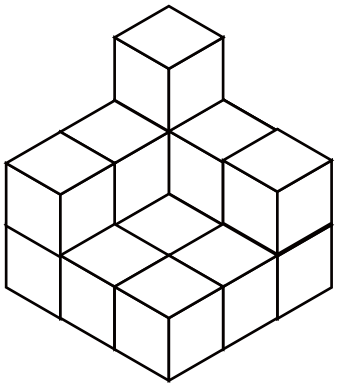

（15）

5

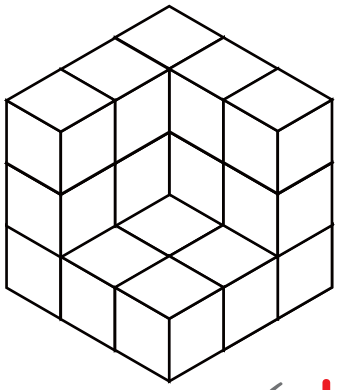

（19）

6

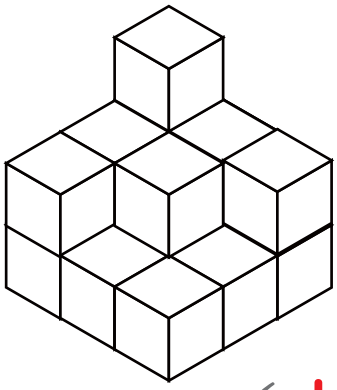

（16）