




かず
数

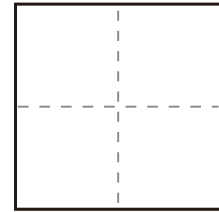
くろまる かぞ た ざん
黒丸を数えて足し算 (STEP2)

くろまる かず かぞ けいさん
黒丸の数を数えながら計算しましょう。




問1

$$2 + 1 =$$



問2

$$1 + 2 =$$

