月　　日

かず
数

黒丸を数えて足し算（STEP2）

黒丸の数を数えながら計算しましょう。

問1

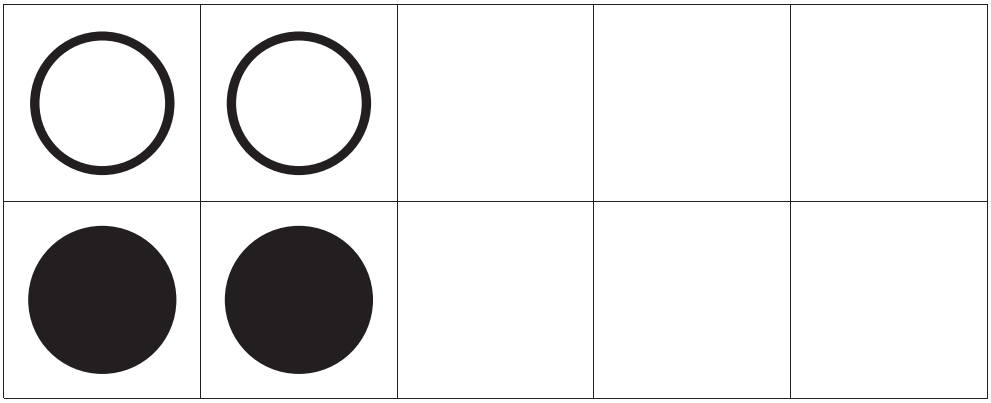

2 ＋ 2 ＝ □

問2

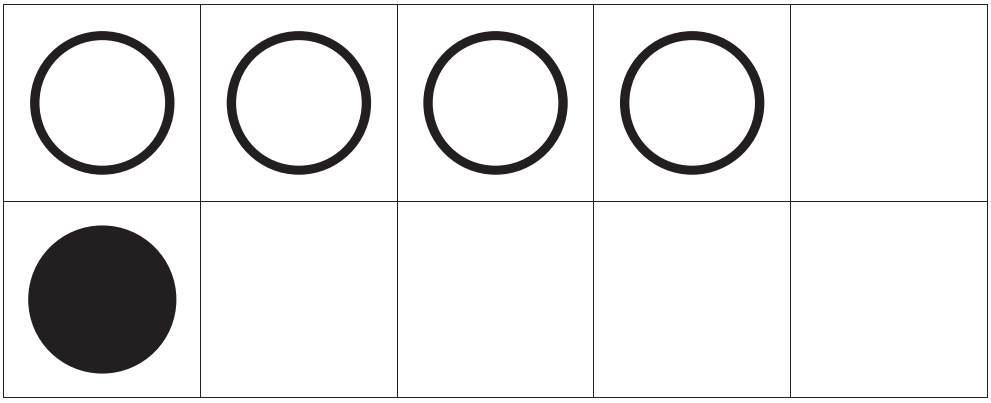

4 ＋ 1 ＝ □