





かず
数

くろまる かぞ た ざん
黒丸を数えて足し算 (STEP1)




くろまる かず かぞ けいさん
黒丸の数を数えながら計算しましょう。

問1

$$2 + 2 = \square$$

問2

$$2 + 1 = \square$$