月　　日

かず
数

黒丸を数えて足し算（STEP1）

黒丸の数を数えながら計算しましょう。

問1

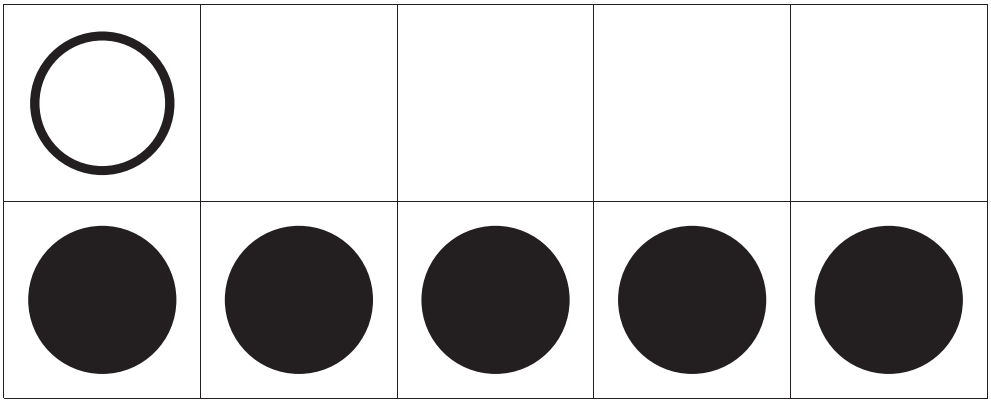

1 ＋ 5 ＝ □

問2

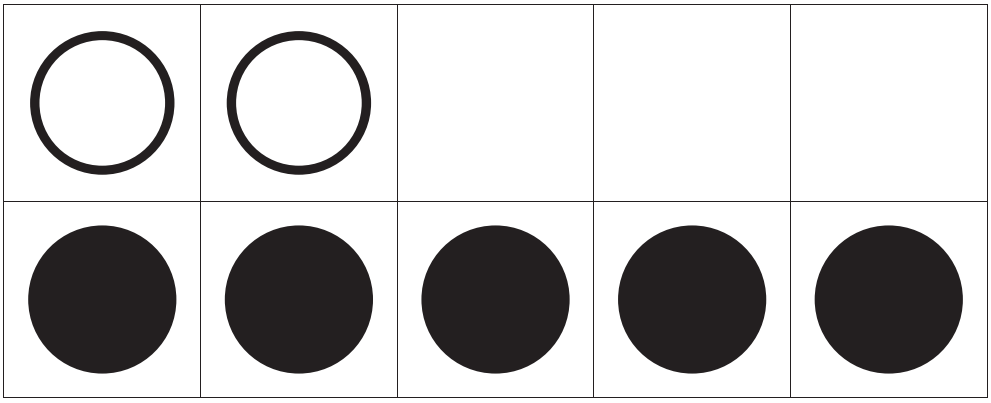

2 ＋ 5 ＝ □